Passive LC - Netzwerke zur Anpassung in hochfrequenten Schaltungen

Mitteilungen aus dem Institut für Umwelttechnik Nonnweiler-Saar
Dr. Schau
DL3LH

Inhaltsverzeichnis

		Seite
Vorwort		3
1.	**Einleitung**	3
2.	**Eigenschaften einer aktiven Zweipolquelle**	3
3.	**Verhältnisse am linearen Vierpol**	
	3.1 Leistungsverstärkung	8
	3.2 Klemm-Leistungsverstärkung Lk	9
	3.3 Übertragungs-Leistungsverstärkung Lü	10
4.	**Schaltungen mit 2 Blindelementen**	10
	4.1 Verlustlose Schaltungen mit L und C	13
	4.3 Symmetrische LC Schaltungen	21
	4.4 Die CC –Anpassung	22
5.	**Reaktanzsätze nach Foster**	23
6.	**Der Quality-Factor oder die Güte Q**	25
	6.1 Die Güten von Bauteilen	25
	6.2 Die Güte komplexer Netzwerke aus L und C	26
	6.3 Verlustleistung eines Kondensators	27
	6.4 Die Güte resonanter Netzwerke	27
7.	**Umrechnung von Parallel- in Serienschaltung und umgekehrt**	29
8.	**Schaltungen mit 3 und mehr Blindelementen**	30
	8.1 Pi – Tiefpassfilter ohne Verluste	30
	8.2 Pi - Filter mit Verlusten	33
	8.3 LCL - Tiefpass	36
	8.4 CLC Hochpass oder die T-Schaltung	38
	8.5 T – Schaltung mit Verlusten	40
	8.6 LCC – Filter	41
	8.7 LCLC Schaltungen	43
	8.8 Butterworth-Filter	45
	8.9 Tschebyscheff-Filter	48
9.	**Anpassung mit reellen Widerständen**	49
	9.1 Pi Netzwerk	49
	9.2 T-Netzwerk	50
	9.3 Breitbandkompensation bei kapazitiver Eingangsimpedanz	52
10.	**Dämpfungsglieder**	55
11.	**Zusammenfassung**	58
12.	**Literatur**	59

Vorwort

Im Alltag des Hochfrequenzlers und Amateurs stellt sich häufig die Frage nach der richtigen Anpassung und einer verlustarmen Anpassschaltung. Anpassung einer Antenne, Anpassung am Ausgang eines Transceivers, Anpassung an den Eingang einer Gitter-Basis-Endstufe, Anpassung am Ein- und Ausgang eines Leistungs-Mosfet usw., sind nur einige Beispiele. Nur was ist eigentlich Anpassung und ist Anpassung immer der gewünschte Zustand?

Zu passiven Hochfrequenzfilterschaltungen gibt es umfangreiche Literatur, mit der man sich jahrelang beschäftigen könnte. Diese Zusammenfassung beschränkt sich daher nur auf passive Vierpole in Form einfacher L-C-R-Schaltungen und soll all` denen eine Hilfestellung sein, die schnell mal eine Übersicht brauchen mit praktischen Beispielen und einer einfachen Berechnungsmöglichkeit. Leider geht es nicht ganz ohne Theorie.

1. Einleitung

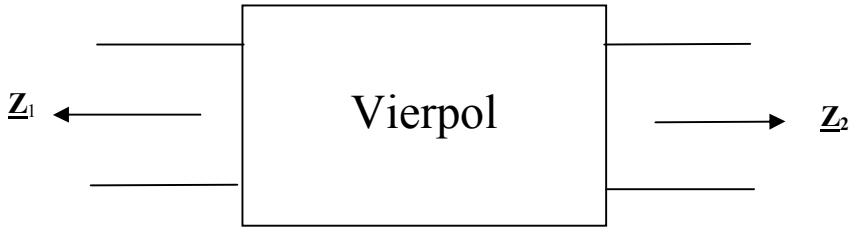

Bild 1

Ein passives Anpassnetzwerk ist ein Vierpol oder allgemein ein Übertragungsgebilde zwischen einem Sender und einem Empfänger. Es dient der Übertragung elektrischer Leistung oder elektrischer Signale zur Nachrichtenübermittlung. Beispiele für solche Übertragungsgebilde sind Doppelleitungen, drahtlose Strecken zwischen einem Sender und einem Empfänger, Siebschaltungen, Filter, Entzerrer, Dämpfungsglieder, Phasenschieber, Übertrager und auch Verstärker. Diese Zusammenfassung beschränkt sich auf passive, lineare Vierpole (2-Tore) und auf sinusförmige Vorgänge in Schaltungen aus konzentrierten Induktivitäten, Kapazitäten und reellen Widerständen.

Grundsätzlich besteht die Aufgabe einer Anpassschaltung darin, eine komplexe Impedanz $\underline{Z}_1$ in eine ebenfalls komplexe Impedanz $\underline{Z}_2$ zu transformieren und zwar so, dass maximale Leistung übertragen wird und die Verluste im Anpassungsnetzwerk möglichst gering bleiben.

Bei passiven Vierpolen ist die Summe der an den Klemmen aufgenommenen Wirkleistungen positiv und bei verlustfreien Vierpolen gleich Null.

2. Eigenschaften einer aktiven Zweipolquelle (Sender)

Wird ein aktiver Zweipol mit der komplexen Innenimpedanz $\underline{Zi} = Ri + j\,Xi$ und einem positiven Realteil. mit der komplexen Lastimpedanz $\underline{Z}_L = R_L + j\,X_L$ abgeschlossen, dann ist die von der komplexen Last $\underline{Z}_L$ aufgenommene Wirkleistung mit dem Effektivwert von Spannung an der Last und des Stromes

$$P = \mathrm{Re}\,(\underline{U}\ \underline{I}^*) \qquad \text{(Gl 1)}$$

Drückt man die Spannung an der Last $\underline{U}$ durch die Urspannung der Quelle $\underline{Uo}$ aus, so wird der

(* Stern bezeichnet den konjugiert komplexen Wert)

und mit

$$\underline{I} = \underline{U} / \underline{Z}_L \text{ und } \underline{I} * \underline{I}^* = |\,\underline{I}^2\,| \qquad \text{(Gl 2)}$$

wird

$$P = |\underline{U}^2|\ \mathrm{Re}\,(1/\underline{Z}_L^*). \qquad \text{(Gl 3)}$$

maximale Wert erreicht, wenn $Rs = R_L$ und der Imaginärteil Null (Resonanz) wird.

Das Maximum der Quellleistung dieser Zweipolquelle wird bei Anpassung mit

$$Pv = (Uo/2)^2 / Ri = Uo^2 / (4\ Ri). \qquad \text{(Gl 4)}$$

erreicht. Diese Leistung steht von der Quelle immer zu Verfügung, auch wenn der Quelle durch die Last nur ein Teil dieser Leistung entnommen wird. Man bezeichnet diese Leistung als verfügbare Leistung Pv der Quelle. Sie ist eine Eigenschaft der Quelle, unabhängig von der angeschlossenen Lastimpedanz $\underline{Z}_L$. Bei Resonanz ist der Imaginärteil gleich Null und die an einen beliebigen Lastwiderstand R_L abgegebene Wirkleistung wird

$$P_L = Pv * 4\ Ri\ R_L / (Ri + R_L)^2. \qquad \text{(Gl 5)}$$

Definiert man einen Anpassfaktor $m = R_L / Ri$ wird aus (Gl 5)

$$P_L = Pv * 4\ m / (1 + m)^2. \qquad \text{(Gl 6)}$$

Das logarithmische Verhältnis

$$T_L = -10 \log P_L/Pv =$$
$$= 10 \log [\ 4\ m / (1 + m)^2]\ \text{in dB} \qquad \text{(Gl 7)}$$

ist der Übertragungsverlust oder auch Transmission-Loss in dB.
Wird $Ri = R_L$, ist der Anpassfaktor $m = 1$ und die verfügbare Leistung der Quelle geht auf den Lastwider- stand R_L über und wird mit (Gl 6)

$$P_L = Pv. \qquad \text{(Gl 8)}$$

Bei Anpassung ist die Spannung an der Last die Hälfte der Urspannung $\underline{U}o$ und der Wirkungsgrad damit nur 50 %, d.h. die Hälfte der Leistung geht bei Anpassung immer am Innenwiderstand verloren. Bei Leistungsanpassung ist die Leistung, die der Zweipol an die Last abgibt gleich seiner verfügbaren Leistung. Der sogenannte Transferwirkungsgrad wird dann 100 %.
Steht der Wirkungsgrad als Verhältnis von Ausgangs- zu Eingangsleistung im Vordergrund, ist die Anpassung der denkbar schlechteste Fall. Man muss Überanpassung einstellen, d.h. die Last muss wesentlich größer als der Innenwiderstand gewählt werden (Starkstromfall). Bei resonanten, magnetisch gekoppelten Kreisen ist bspw. immer Überanpassung notwendig, will man die Verluste gering halten und den Wirkungsgrad hoch.

Für das gleichwertige Parallelersatzbild der Quelle mit der Innen-Admittanz $\underline{Y}s = Gs + j\ Bs$, dem Urstrom $\underline{I}s$ und der Last-Admittanz $\underline{Y}_L = G_L + j\ B_L$ gelten entsprechende Zusammenhänge für die (Gl 1 bis Gl 8). Die verfügbare Leistung der Quelle wird im Stromquellenersatzbild

$$Pv = |\ \underline{I}s\ |^2 / (4\ Gs\ ).$$

Wenn Schaltungen mit parallel liegenden Elementen berechnet werden soll, ist es sinnvoll mit dem Parallelersatzbild zu arbeiten. Der oben definierte Anpassfaktor stellt dann das Verhältnis von Innenleitwert zu Lastleitwert da.

Beispiel 2.1

Bei einem Hochfrequenz-Sender mit dem Innenwiderstand Ri = 50 Ω wird die Ausgangsleistung an einem 50 Ω Dummy-Load mit einer Impedanz von R = 50 Ω zu Pout = 700 W gemessen. Jetzt wird das Dummy-Load durch die Antennenanlage ersetzt, dessen vorher gemessene reelle Eingangsimpedanz $\underline{Z}_A$ = 200 Ω beträgt. Welche Wirkleistung steht am Eingang der Antennenanlage zur Verfügung und wie hoch ist der Transmissionsverlust?
Das Verhältnis von Lastwiderstand zu Innenwiderstand wird m = 200/50 = 4. Aus (Gl 6) wird dann $P_L = Pv\ 4\ m/(1+ m)^2 = 700\ W * 16/(1 + 4)^2 = 700\ W\ 16 / 25 = 448\ W$. Die Leistung, die der Antennenanlage zur Verfügung gestellt wird, ist also nur noch $P_L = 448$ W. Der Verlust durch Fehlan - passung wird damit P = 252 W, die „verschenkt“ werden.
Der Transmission-Loss (Verlust bei Übertragung) beträgt: $T_L = -10 \log (16 / 25)$ dB = 1.938 dB. und ist viel zu hoch.

Definiert man allgemein, wie in der Leitungstheorie, einen komplexen Reflexionsfaktor

$$\underline{r} = \underline{Z}_L - \underline{Z}i / (\underline{Z}_L + \underline{Z}i) \qquad \text{(Gl 9)}$$

kann die Rechnung wesentlich vereinfacht werden und wir erhalten entsprechend der (Gl 6)

$$P_L = Pv\ (\ 1 -\ |\ r\ |^2\ ) = Pv\ -\ Pv\ |\ \underline{r}\ |^2 \qquad \text{(Gl 10)}$$

einen einfachen Zusammenhang zwischen der verfügbaren und der an die Lastimpedanz abgegeben Leistung.
Die an die Last abgegebene Wirkleistung ist also die Differenz zwischen der verfügbaren Leistung Pv und der von der Last reflektierten Leistung $Pv\ |\ \underline{r}\ |^2$ (siehe Wellenstheorie mit S-Parametern).

Der Transmission-Loss in dB wird entsprechend auch sehr einfach zu

$T_L = -10 \log P_L/Pv = -10 \log (1 - |r|^2)$ (Gl 11)

Beispiel 2.2

Bei einem Hochfrequenz-Sender mit dem Innenwiderstand Ri = 50 Ω wird die Ausgangsleistung an einem 50 Ω-Dummy-Load zu Pv = 700 W gemessen.
Jetzt wird das Dummy-Load durch die Antennenanlage ersetzt, dessen vorher gemessene Eingangsimpedanz $\underline{Z}_A$ = (200 + j 300) Ω beträgt. Welche Leistung steht am Eingang der Antennenanlage zur Verfügung und wie hoch ist der Transmissionsverlust?
Die Messung ergab bei Abschluss mit dem 50 Ω – Dummy - Load P_L = Pv = 700 W, da der Innenwiderstand gleich Außenwiderstand ist, wird hier die verfügbare Leistung des Senders gemessen.

Jetzt wird die Antennenanlage an Stelle des Dummy-Load verwendet. Mit (Gl 9) wird der Reflexionsfaktor
$\underline{r} = (\underline{Z}_L - \underline{Z}i) / (\underline{Z}_L + \underline{Z}i) = (200 + j\,300 - 50) / (200 + j\,300 + 50) = (3 + j\,6) / (5 + j\,6)$ und dessen Betragsquadrat $|r|^2 = 45 / 61$.
Aus (Gl 10) berechnet sich die an die reelle Last gelieferte Leistung zu P_L = 700 W (1 – 45/61) =
= 700 W – 516.39 = 183.6 W und der Transmission-Loss wird $T_L = -10 \log (1 - 45/61)$ dB = 5.81 dB.
Würde mittels einer geeigneten Schaltung (Serienkondensator) zumindest der Blindanteil kompensiert werden, stünde bei Resonanz mit dem neuen Reflexionsfaktor $\underline{r} = (\underline{Z}_L - \underline{Z}i) / (\underline{Z}_L + \underline{Z}i) = (200 - 50) / (200 + 50) = 3 / 5$ bzw. $|r|^2 = 9 / 25$ die Leistung P_L = 700 W (1 – 9/25) = 700 * 16/25 W = 448 W zur Verfügung.
Erst bei Anpassung (Ri = R_L = 50 Ω) und Kompensation der Blindanteile geht die volle Leistung von Pv = 700 W auf den Realteil der Antennenimpedanz über. Da nur in seltenen Fällen dies ohne Anpassschaltung möglich ist, erkennt man die Wichtigkeit einer Transformationsschaltung.

Das **Beispiel 2.1** kann auch mittels des in (Gl 9) definierten Reflexionsfaktors $\underline{r}$ sehr einfach überprüft werden. Nur darf man dabei nicht vergessen, dass dieser so definierte Reflexionsfaktor nicht der bekannte Reflexionsfaktor auf einer Leitung ist, wie wir noch sehen werden.

Der Reflexionsfaktor in Beispiel 2.1 wird mit (Gl 9) $\underline{r} = (200 - 50) / (200 + 50) = 3/5$ und damit P_L = 700 W (1 – 9/25) = 700 W 16/25 = 448 W identisch mit dem berechneten Wert aus Beispiel 2.1 - wie zu erwarten war.

Beispiel 2.3

Ein Hochfrequenz-Sender habe durch Fehlabstimmung eine komplexe Innenimpedanz von $\underline{Z}i$ = (100 + j 100) Ω. An einem 50- Ω - Dummy-Load wird eine Wirkleistung P_{L1} = 350 W gemessen. Wie hoch ist die verfügbare Leistung der Quelle?
Mit dem Dummy-Load von R = 50 Ω wird der Reflexionsfaktor nach (Gl 9) $\underline{r} = (-50 - j\,100)/(160 + j\,100) = (-1 - j2) /(3 + j2)$ und das Betragsquadrat $|r|^2 = 5/13$ und damit $P_L = Pv (1 - |r|^2) = Pv * 8/13$.
Die verfügbare Leistung der Quelle berechnet sich durch Umstellung zu Pv = 13/8 P_{L1} = 13/8 * 350 W = 568.75 W und aus der verfügbaren Leistung folgt dann die Urspannung der Quelle Uo = √ Pv 4 Ri = √ 568.75 W * 400 = 476.96 V

Im zweiten Schritt wird das Dummy-Load durch eine Antennenanlage ersetzt, dessen vorher gemessene komplexe Eingangsimpedanz $\underline{Z}_A$ = (200 + j 300) Ω beträgt, z.B. die Eingangsimpedanz einer Doppellleitung. Welche Wirkleistung steht jetzt dem Eingang der Antennenanlage zur Verfügung?
Der Gesamtstrom berechnet sich mit der Urspan - nung (Leerlaufspannung) Uo = 476.96 V zu $\underline{I}g = Uo / (\underline{Z}i + \underline{Z}_A)$ und die Leistung an dem reellen Widerstand Ra = 200 Ω wird
$Pr_2 = |\underline{I}g|^2 Ra = Uo^2 Ra / |(\underline{Z}i + \underline{Z}_A)|^2 =$
$= (476.96\ V)^2\ 200\ \Omega / |100 + j\,100 + 200 + j\,300|^2\ \Omega^2 = 182$ W.

Natürlich kann diese Leistung am reellen Lastwiderstand auch – etwas umständlicher – aus folgender Beziehung
$Pr_2 = Pv\ R_L Ri\ |1 + \underline{r}|^2 / |\underline{Z}_L|^2$
berechnet werden.
Von der verfügbaren Leistung der Quelle Pv = 568.75 W werden lediglich Pr_2 = 182 W genutzt. Der Transferwirkungsgrad (der verfügbaren Leistung) ist daher nur η_A= 182 / 568.75 = 0.32 oder 32 % und nicht akzeptabel.

Bei Resonanz (Kompensation) durch eine ent - sprechende Serienkapazität (Xc = - j 400 Ω oder einer Anpassschaltung) wäre die Leistung an Ra = 200 Ω jetzt $Pr_{2,\,komp} = Pv\ (1 - r^2) = 568.75$ W* (1 – 1/9) = 505.55 W und der Transferwirkungsgrad dann $\eta_{A,komp}$ = 505.55/568.75 = 0.89 oder 89 %, der bei Anpassung dann 100 % wird. Der Wirkungsgrad
der Schaltung ist $\eta = R_L / (R_L + Ri) = 200 / 300 = 2 / 3 = 0.66$ oder 66 %, der umso größer wird, je größer das Verhältnis von Lastwiderstand zu Innenwiderstand ist (Starkstromfall).
ei Anpassung Ri = R_L wird in bekannter Weise nur ein Wirkungsgrad von η = 50 % erreicht. Die

Hälfte der Leistung geht am Innenwiderstand verloren. Dafür ist der Transferwirkungsgrad dann $\eta_A = 100\ \%$. Um Anpassung einstellen zu können, wird zwischen Sender und Empfänger eine Anpassschaltung eingefügt. Da Lastimpedanz und Innenimpedanz frequenz abhängig sind, muss auch die Anpassschaltung ver -änderbar und einstellbar sein.

Die einfachste Anpassschaltung ist ein Vierpol mit zwei Klemmen am Eingang sowie zwei Klemmen am Ausgang. Zwischen diesen beiden Klemmenpaaren liegt die Anpassschaltung in Form einfacher LC-Glieder. Der Vierpol wird durch 4 komplexe, frequenzabhängige Parameter vollständig beschrieben. Diese sind unabhängig von der äußeren Beschaltung.

3. Verhältnisse am linearen Vierpol – 2 Tor

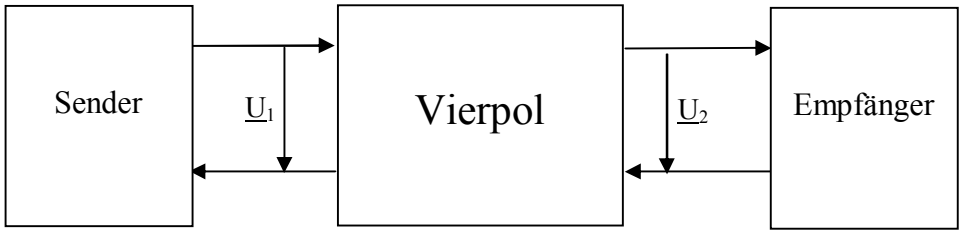

Bild 2

Entsprechend Bild 1 und 2 wird der (Übertragungs-) Vierpol an den Eingangsklemmen von einem aktiven Zweipol - dem Sender - gespeist. Am Ausgang ist ein passiver Zweipol in Form der komplexen Lastimpedanz, wie z.B. der einer Antennenanlage angeschlossen.
Der Sender sieht eingangsseitig die Eingangsimpedanz des Vierpols. Am Ausgang ist die komplexe Last an den Ausgang des Vierpols anzupassen.

Die vom Sender zur Verfügung gestellte Leistung Pv sollte mit möglichst geringen Verlusten die Antenne erreichen. Die einfachsten Schaltungen, die diese Aufgabe bewältigen sind Anpassschaltungen mit nur 2 Blindelementen. Da genau zwei Bedingungen erfüllen werden müssen - Resonanz und Anpassung - sind diese Anpassschaltungen eineindeutig in der Abstimmung.

Für die Leistung in den Eingang eines Vierpols (2 Tores) mit der verfügbaren Leistung der Quelle gilt der Zusammenhang

$$P = Pv * (1- | \underline{r}^2 |) \qquad \text{(Gl 3.1)}$$

Dabei ist $\underline{r}$ der eingangsseitige Reflexionsfaktor nach (Gl 6.9). Bei Anpassung geht die verfügbare Leistung auf den Eingang des Vierpols über. Ein Maß für die Qualität der Anpassung ist der Return-Loss

$$R_L = - 20 \log | \underline{r} |, \qquad \text{(Gl 3.2)}$$

der in der Praxis Werte von 40 bis 50 dB annimmt und natürlich abhängig von der Frequenz ist. Je höher der logarithmische Wert des R_L, umso besser ist die eingangsseitige Anpassung. Viele Messgeräte, auch in der Hand des Amateurs, berechnet den Return-Loss.

3.1 Leistungsverstärkung

Die Leistungsübertragung des Vierpols wird durch verschiedene Kenngrößen beschrieben, die im Oberbegriff **Leistungsverstärkung** zusammen - gefasst sind. Es ist das Verhältnis der Wirkleistung am Vierpol-Ausgang zu der Wirkleistung am Vierpol Eingang. Falls die Leistungsverstärkung kleiner als 1 ist - wie bei passiven Vierpolen – benutzt man auch den Begriff der Dämpfung als Reziprokwert der Leistungsverstärkung. Die Dämpfung wird in dB angegeben. Je nach Definition der Wirkleistungen am Vierpoleingang und – Ausgang ergeben sich verschiedene Arten der Leistungsverstärkung.
Diese sind:

a. Klemmleistungsverstärkung (Power-Gain)

b. Übertragungsleistungsverstärkung (Transducer - Power - Gain)

c. Verfügbare Leistungsverstärkung (Available – Power - Gain)

d. Maximale Leistungsverstärkung (Maximum - Power - Gain)

Wenn man von Leistungsverstärkung spricht ist es also wichtig zu wissen, von welcher Leistungsverstärkung man eigentlich spricht. Die Leistungsverstärkung nach a. und b. sind für Anpassungsnetzwerke von Bedeutung.

Die Leistungsverstärkung nach c. spielt eine prägnante Rolle bei der Kettenschaltung rauschender Vierpole und bei Mischern. Wir betrachten hier nur a. und b.

3.2 Klemm-Leistungsverstärkung

bezeichnet das Verhältnis der Leistung am Abschlusswiderstand R_2 zur Leistung in den Eingang des Vierpol

$L_k = |U_2^2| / R_2 : |U_1^2| / Rin = Rin/R_2 * |U_2^2| / |U_1^2|$. (Gl 3.3)

Die Klemmleistungsverstärkung berücksichtigt nicht eine Fehlanpassung zwischen Quelle und Vierpol Eingang. Nur bei eingangsseitiger Anpassung geht die verfügbare Leistung der Quelle auf den Vierpol über.

Beispiel 3.1

Ein Sender habe eine verfügbare Leistung von Pv = 500 W an 50 Ω. Die Messung des Stehwellenverhältnis am Eingang einer Anpassschaltung (Koppler genannt) ergab den Wert S = 1.6. Daraus berechnet sich der Betrag des eingangsseitigen Reflexionsfaktors zu
$r = (S – 1) / (S + 1) = 0.6 / 2.6 = 0.23076$ und daraus $r^2 = 0.053$. Die Leistung in den Koppler ist mit (Gl 3.1) $Pin = Pv (1 – r^2) = 500 W (1 – 0.053) = 474.37$ W und wird wegen der Fehlanpassung nicht voll genutzt.
Der Return-Loss nach (Gl 3.2) ist dann

$R_L = - 20 \log | \underline{r} | = - 20 \log (0.6/2.6) = 12.73$ dB,

der mit einem einfachen Messgerät wie Vectronics, MFJ usw. gemessen werden kann.

Der Koppler sei ausgangsseitig mit einem reellen Widerstand von R2 = 250 Ω abgeschlossen. Mit einem hochohmigen HF – Spannungsmesser wird eine Effektiv-Spannung von $U_2 = 200$ V gemessen.

Die Wirkleistung am reellen Widerstand berechnet sich daraus zu $P_2 = U_2^2 / R2 = (200 V)^2 / 250 \Omega = 160$ W.
Die Klemmleistungsverstärkung nach (Gl 3.3) ist $L_k = P_2 / Pin = 160 W / 473.37 W = 0.3380$ oder auch in dB $L_k = - 4.71$ dB oder die Dämpfung des Vierpols $D_k = 4.72$ dB.
Der Verlust im Koppler ist die Differenz zwischen Eingangs- und Ausgangsleistung $P_{verlust} = 474.37 W – 160 W = 314.37$ W und daraus der Wirkungsgrad dieser Anpassschaltung $\eta = P_2 / Pin = 160 W / 474.37 W = 0.337$ oder 33.72 %

3.3 Übertragungs-Leistungsverstärkung

Die Übertragungs-Leistungsverstärkung Lü setzt das Verhältnis der Leistung an der Last zur verfügbaren Leistung der Quelle (nach Abschnitt 2) ins Verhältnis und berücksichtigt damit die eingangs- und ausgangsseitigen Anpassungsverhältnisse.

Mit

Lü = (Wirkleistung an der an der Last) / (verfügbare Leistung der Quelle) (Gl 3.4)
wird

$Lü = |U_2^2| G_L / |Uo^2| / 4 Ri = 4 G_L Ri |U_2^2| / |Uo^2|$.

(Gl 3.5)

Lü hängt außer von den Vierpolparametern und der Lastimpedanz auch von der Innenimpedanz des Senders ab. Der reziproke Wert ist die Betriebs-Dämpfung. Verlustlose Anpassnetzwerke haben ein Lü = 1.
Die verfügbare Leistung der Quelle geht auf den Lastwiderstand oder Leitwert über. Verlustbehaftete Anpassnetzwerke haben eine Betriebsdämpfung die größer 1 ist.

Beispiel 3.2

Bezieht man im Beispiel 3.1 die Ausgangsleistung auf die verfügbare Leistung der Quelle so ergibt sich Lü = 160 W / 500 W = 0.32 oder auch – 4.94 dB oder die Betriebsdämpfung wird Dü = 4.94 dB.

4. Schaltungen mit 2 Blindelementen - LC-Anpassung

Heutige Sender sind meistens für eine Lastimpedanz von R_L = 50 Ω ausgelegt. Da die Antennenanlage nur in ganz seltenen Fällen 50 Ω hat, sondern eine beliebige komplexe Impedanz, ist die Verwendung einer Anpassschaltung zwingend.
Die einfachsten Ausführungen sind verlustarme LC-Anpassschaltungen, die jede beliebige Impedanz an 50 Ω anpassen können. Der Lastwiderstand kann größer, kleiner oder gleich dem Innenwiderstand der Quelle sein. Daher muss die entsprechende Anpassschaltung gewählt werden. Folgt der Quellimpedanz ein Serienelement und dann eine Parallelelement, transformiert die Schaltung zu höheren Impedanzen als die Quellimpedanz – Bild 3A und 3B. Folgt der Quellimpedanz ein Parallelelement und dann ein Serienelement transformiert die Schaltung zu niederen Werten als die Quellimpedanz.

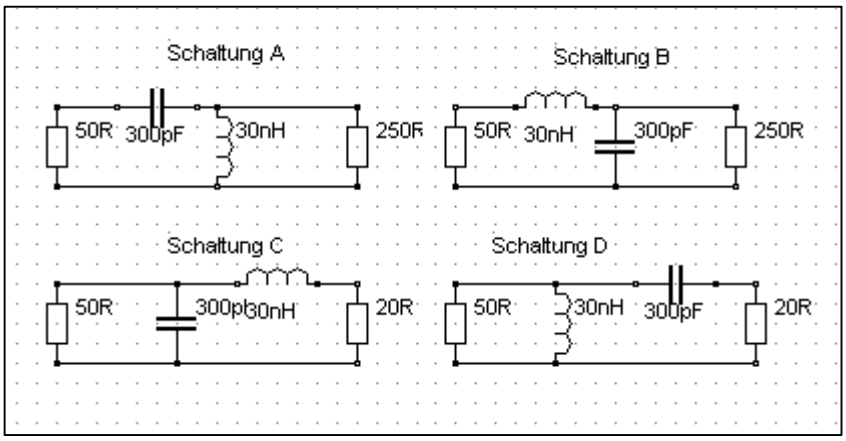

Bild 3

4.1 Verlustlose LC- Schaltungen

Die Berechnung der L- und C-Werte für eine verlustlose, unsymmetrische LC-Anpassschaltung nach Bild 3 bei reellem Abschlusswiderstand gestaltet sich einfach.

Die Schaltung nach Bild 3B und 3C haben Tiefpasscharakter, die beiden anderen sind Hochpässe.

Zur Berechung sind notwendig:

a. die Frequenz bei der Anpassung erreicht werden soll und

b. die reelle Quell- und Lastimpedanz R1 und R2.

Zwei Bereiche sind zu unterscheiden:

Bereich I:
Die Lastimpedanz R2 ist **größer** als die Quellimpedanz R1.

Die Transformation verlangt als Beispiel einen Serienkondensator und eine Parallelinduktivität nach Bild 3A. Daraus berechnet sich

$$X_L = R2 \sqrt{R1/(R2 - R1)} = \omega L \qquad \text{(Gl 4.1)}$$

und

$$Xc = R1 * R2 / X_L = 1/\omega C \qquad \text{(Gl 4.2)}$$

Bereich II:
Die Lastimpedanz R2 ist **kleiner** als die Quellimpedanz R1.
Die Transformation verlangt als Beispiel einen Parallelkondensator und eine Serieninduktivität nach Bild 3C. Daraus berechnet sich

$$X_L = \sqrt{R1 * R2 - R2^2} = \omega L \qquad \text{(Gl. 4.3)}$$

und

$$Xc = R1 * R2 / X_L = 1/\omega C \qquad \text{(Gl.4.4)}$$

Beispiel 4.1
Die reelle Lastimpedanz sei R2 = 250 Ω. Die Quellimpedanz sei R1 = 50 Ω. Die Anpassung soll bei der Frequenz fo = 3,6 MHz erfolgen (Bild 3B).

Wir befinden uns im Bereich I. Nach (Gl.3.1) berechnet sich der induktive Widerstand zu
$X_L = R2 \sqrt{R1/(R2 - R1)} = 250\ \Omega / 2 = 125\ \Omega$ und daraus die erforderliche Induktivität für Anpassung bei fo = 3,6 MHz, L = 5,52 µH. Der kapazitive Widerstand nach (Gl.3.2) ist Xc = 100 Ω und daraus bei der Frequenz fo = 3,6 MHz die erforderliche Kapazität C = 442 pF.
Berechnet man das gleiche Beispiel mit verlustbehafteten Bauelementen mit Qc = 500, Q_L = 50, dann ergeben sich folgende Werte: L = 4,34 uH, C = 363,2 pF. Die Abweichungen zur obigen Rechnung mit verlustlosen Elementen sind also gering, so dass man überschlägig immer mit verlustlosen Elementen rechnen kann.

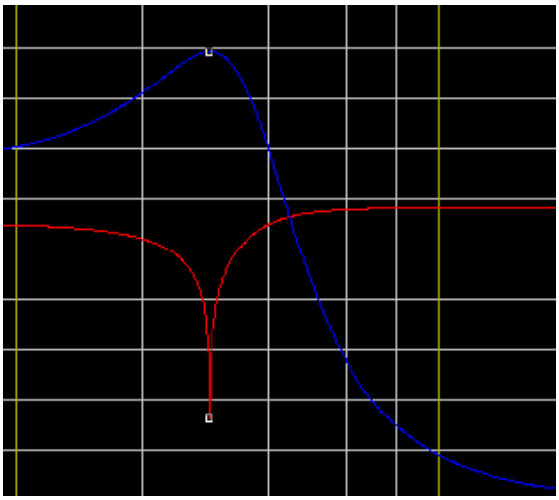

Bild 4
Den Impedanzverlauf (rot) der im Beispiel 4.1 berechneten verlustlosen Anpassschaltung zeigt das nebenstehende Bild.
Blau zeigt die Übertragungsfunktion mit der Resonanzüberhöhung bei der Resonanzfrequenz fo = 3,6 MHz.

Beispiel 4.2
Die reelle Lastimpedanz sei jetzt R2 = 25 Ω, die Quellimpedanz wieder R1 = 50 Ω. Die Anpassung soll bei der Frequenz fo = 3.6 MHz erfolgen (Bild 3 C). Wir befinden uns im Bereich II. Nach (Gl 3.3) berechnet sich der induktive Widerstand zu

$$X_L = \sqrt{R1 * R2 - R2^2} = \sqrt{25 * 50 - 25^2} = 25\ \Omega$$

und die erforderlich Induktivität bei der Frequenz fo = 3,6 MHz

$$L = XL / \omega = 25\ \Omega / 2 * \pi * 3.6\ \text{MHz} = 1{,}1\ \mu\text{H}.$$

Nach (Gl.3.2) ist der kapazitive Blindwiderstand

$$Xc = R1 * R2 / X_L = 25 * 50 / 25 = 50\ \Omega$$

und der Kapazitätswert bei der Frequenz fo = 3,6 MHz wird C = 884 pF.
Berechnet man das gleiche Beispiel wieder mit Verlusten und Qc = 500, Q_L = 100, dann ergeben sich folgende Werte für L = 1,11 uH, C = 866,6 pF. Die Abweichungen sind ebenso wie im Beispiel 6.1 so gering, so dass wir immer überschlägig mit verlustlosen Elementen rechnen können. Die Beschränkungen nach (Gl 3.1) bis (Gl 3.3) auf reelle Lasten reichen also allemal aus.

Wegen der Dualität gilt für die Schaltung B

$Xc = R2 \sqrt{R1/(R2 - R1)} = 1/\omega C$ und

$X_L = R1 * R2 / Xc = \omega L$

und in der Schaltung D

$Xc = \sqrt{R1 * R2 - R2^2} = 1/\omega C$ sowie

$X_L = R1 * R2 / Xc = \omega L$.

Die Dualitätsbeziehung zwischen allen Schaltungen ist

$Xc * X_L = R1 * R2$ (Gl 4.5)

Um nicht lange überlegen zu müssen, welche Gleichung benutzt werden muss, hilft die nachfolgende Tabelle.

Schaltung	R2/R1	Xc = 1/ωC	$X_L = \omega L$	Güte Q
3A - H-pass	größer 1	$Xc * X_L = R1 * R2$	$R2 \sqrt{R1/(R2 - R1)}$	$\sqrt{(R2/R1 - 1)}$
3B - T-pass	größer 1	$R2 \sqrt{R1/(R2 - R1)}$	$Xc * X_L = R1 * R2$	$\sqrt{(R2/R1 - 1)}$
3C - T-pass	kleiner 1	$Xc * X_L = R1 * R2$	$\sqrt{R1 * R2 - R2^2}$	$\sqrt{(R1/R2 - 1)}$
3D - H-pass	kleiner 1	$\sqrt{R1 * R2 - R2^2}$	$Xc * X_L = R1 * R2$	$\sqrt{(R1/R2 - 1)}$

Tab. 1

Tab. 1 zeigt die bekannte Dualität zwischen TP und HP. In Schaltung 3B ist $Xc = R2 \sqrt{R1/(R2 - R1)}$ und in Schaltung 3A ist $X_L = R2 \sqrt{R1/(R2 - R1)}$. Eigentlich braucht nur die Tiefpassschaltung berechnet werden. Der gleichwertige Hochpass entsteht durch Impedanztransformation. Die beiden anderen Schaltungen entstehen durch vertauschen von Ein- und Ausgang. In der rechten Spalte ist die Betriebsgüte der Anpassschaltung angegeben, die sich durch die Widerstände R1 und R2 definiert und daher nicht frei wählbar ist.

4.2 Verlustbehaftete LC-Schaltungen bei induktiven und kapazitiven Lasten

Die Verluste einer Anpassschaltung werden hauptsächlich durch die Verluste in den frequenzabhängigen Induktivitäten verursacht. Die Verluste einer Induktivität oder einer Kapazität werden durch deren Güte beschrieben. Eine hohe Güte bedeutet geringe Verluste. Spulengüten sind etwa bis 300, die Güten der Kapazitäten bis 1000 und mehr erreichbar. Die Verluste durch die Kapazitäten sind daher meistens vernachlässigbar gering, wenn diese unterhalb ihrer Eigenresonanz betrieben werden. Aus diesen Überlegungen folgt eine wichtige Tatsache. Jede kapazitive Last muss durch eine entsprechende Induktivität kompensiert werden. Deshalb führen kapazitive Lasten immer zu mehr Verlusten als induktive Lasten.

Um nicht lange rechnen zu müssen, zeigt die nachfolgende Tabelle 2 den Wirkungsgrad in % für induktive Lasten mit einer Spulengüte Q_L = 100 und der Güte für den Kondensator Qc = 500. Die Transformation erfolgt auf R = 50 Ω. Die Frequenz ist fo = 3,6 MHz. Gewählt wurde eine LC-Anpassschaltung.

Realteil in Ω → Imaginärteil in Ω	1 Ω	5 Ω	10 Ω	100 Ω	200 Ω	300 Ω	400 Ω	500 Ω	1000 Ω	2000 Ω	3000 Ω	4000 Ω	5000 Ω
j10	96.8	98.4	98.6	98.7	97.9	97.3	96.8	96.4	94.9	92.7	91.1	89.8	88.7
j50	83.9	98.4	96.6	98.4	97.8	97.3	96.8	96.4	94.8	92.7	91.1	89.8	88.7
j100	*71.4*	*89.3*	93.6	97.7	97.5	97.1	96.7	96.4	94.7	92.7	91.1	89.7	88.7
j200	*53.6*	*80.0*	86.6	96.0	96.6	96.6	96.3	96.0	94.7	92.7	91.0	89.7	88.7
j300	*41.9*	*72.0*	*80.7*	94.3	95.6	95.9	95.8	95.7	94.6	92.6	91.0	89.7	88.6
j400	*33.6*	*65.1*	*75.3*	92.6	94.5	95.1	95.2	95.2	94.4	92.6	91.0	89.6	88.6
j500	*27.6*	*59.1*	*70.4*	90.9	93.4	94.2	94.6	94.7	94.2	92.5	91.0	89.6	88.6
j1000	*12.9*	*38.0*	*51.3*	*82.8*	*87.7*	89.7	90.9	91.6	92.6	91.8	90.6	89.5	88.5
j2000	*4.9*	*18.9*	*29.6*	*69.0*	*77.2*	*81.1*	*83.4*	*84.9*	88.4	89.7	89.3	88.6	87.8
j3000	*2.5*	*11.0*	*18.8*	*57.8*	*68.1*	*73.3*	*76.4*	*78.6*	*83.9*	*87.0*	*87.5*	*87.3*	*86.8*
j4000	*1.5*	*7.1*	*12.8*	*48.7*	*60.2*	*66.2*	*70.0*	*72.7*	*79.6*	*84.1*	*85.4*	*85.8*	*85.6*
j5000	*1.0*	*5.0*	*9.2*	*41.3*	*53.4*	*59.9*	*64.3*	*67.3*	*75.5*	*81.2*	*83.2*	*84.0*	*84.3*
j10000	*0.3*	*1.5*	*2.9*	*20.0*	*30.5*	*37.5*	*42.5*	*46.4*	*57.8*	*67.5*	*72.0*	*74.6*	*76.2*

Tab. 2: Wirkungsgrad einer LC-Anpassschaltung für induktive Lasten

Wirkungsgrade unterhalb von 80 % sind nicht akzeptabel, entsprechend einem Verlust von 1 dB. Daher ist durch Leitungslänge und Wellenwiderstand der Zuleitung dafür zu sorgen, dass sich die Eingangsimpedanz einer Antennenzuleitung im induktiven Bereich befindet oder reell wird, was durch Rechnung oder Zeichnung mit dem Leitungs-Diagramm erreicht werden kann. Minimale Verluste werden erreicht, wenn die Eingangsimpedanz rein reell ist.

Man sieht aus den Tabellen 2 und 3 weiterhin, dass die 2-Element-Anpassschaltung nahezu ideal ist für alle möglichen Impedanzen. Selbst bei extremen und hohen Impedanzpegeln ist der Wirkungsgrad meist noch hoch genug. Diese Art der Anpassschaltung ist der bekannten Pi-Anpassung in jedem Fall überlegen – und dazu noch eindeutig in der Abstimmung. Es gibt bei der 2-Element-Anpassung immer nur eine einzige Kombination von L und C mit der Anpassung erreicht wird, sie ist eineindeutig.

Bei kapazitiven Lasten (Tab 3) mit kleinen Realanteilen ist der Wirkungsgrad der Anpassschaltung verschwindend gering – also immer mit hohen Verlusten verbunden. Impedanzen mit Realteilen unterhalb 6 Ω haben z.B. verkürzte Antennen. Daher muss bei solchen Antennen (Mobil-Antennen) dafür gesorgt werden, dass der Impedanzpegel direkt an der Antenne angehoben wird, z.B. durch eine Verlängerungsspule, Kopfkapazitäten usw.

Die folgende Tabelle 3 zeigt den Wirkungsgrad in % für kapazitive Lasten an einer LC-Anpassschaltung mit einer Spulengüte Q_L = 100 und der Güte für den Kondensator Qc = 500. Die Eingangsimpedanz sei R = 50 Ω, die Frequenz ist fo = 3.6 MHz. Gewählt wurde eine C-L-Anpassschaltung. (Serienkondensator – Parallelinduktivität, gesehen von der 50-Ω Seite)

Realteil in Ω → Imaginärteil in Ω	1 Ω	5 Ω	10 Ω	100 Ω	200 Ω	300 Ω	400 Ω	500 Ω	1000 Ω	2000 Ω	3000 Ω	4000 Ω	5000 Ω
-j 10	89.9	96.7	97.7	98.7	97.7	97.3	96.8	96.4	94.9	92.7	91.2	89.8	88.7
-j 50	*62.9*	87.8	93.0	98.0	97.6	97.1	96.7	96.3	94.8	92.7	91.1	89.8	88.7
-j 100	*44.3*	*77.8*	86.4	96.9	97.1	96.8	96.5	96.2	94.7	92.7	91.1	89.8	88.7
-j 200	*27.4*	*62.8*	*75.6*	94.6	95.9	96.1	96.0	95.8	94.6	92.6	91.1	89.8	88.7
-j 300	*19.4*	*52.2*	*66.8*	92.2	94.5	95.1	95.3	95.3	94.4	92.5	91.0	89.8	88.6

-j 400	*14.7*	*44.3*	*59.6*	89.8	93.1	94.1	94.5	94.6	94.1	92.4	91.0	89.7	88.6
-j 500	*11.8*	*38.2*	*53.9*	*87.6*	91.6	93.0	93.7	93.9	93.8	92.3	90.9	89.7	88.6
-j 1000	*5.4*	*21.5*	*34.3*	*77.3*	*84.5*	87.5	89.2	90.2	91.9	91.5	90.4	89.3	87.6
-j 2000	*2.3*	*10.2*	*18.1*	*61.2*	*72.3*	*77.4*	*80.5*	*82.5*	87.1	89.0	88.9	88.3	87.5
-j 3000	*1.3*	*6.2*	*11.4*	*49.4*	*62.2*	*68.6*	*72.6*	*75.5*	*75.4*	*86.0*	*86.9*	*86.9*	*86.5*
-j 4000	*0.8*	*4.2*	*7.9*	*40.5*	*53.9*	*61.1*	*65.7*	*69.0*	*77.4*	*82.9*	*84.4*	*85.2*	*85.1*
-j 5000	*0.6*	*3.0*	*5.8*	*33.7*	*47.0*	*54.6*	*59.7*	*63.3*	*73.0*	*79.7*	*82.3*	*82.3*	*83.6*
-j 10000	*0.2*	*1.0*	*2.0*	*16.1*	*25.9*	*40.0*	*38.0*	*42.2*	*54.6*	*65.4*	*70.5*	*73.4*	*75.2*

Tab. 3: Wirkungsgrad einer CL-Anpassschaltung für kapazitive Lasten

Beispiel 4.3

Um zu zeigen welche Stromstärken bei einer kapazitiven Last erreicht werden, berechnen wir den Effektivwert I_{eff} des Stromes durch die Induktivität der LC-Anpassschaltung. Die Güte der Induktivität sei bei fo = 3.6 MHz wieder Q_L = 100. Als Eingangsleistung sei 1000 W angenommen. Die Quellimpedanz sei reell und R = 50 Ω.

Realteil in Ω → Imaginärteil in Ω	1 Ω	5 Ω	10 Ω	100 Ω	200 Ω	300 Ω	400 Ω	500 Ω	1000 Ω	2000 Ω	3000 Ω	4000 Ω	5000 Ω
-j 10	32.9	14.0	9.9	3.5	4.0	4.1	4.2	4.3	4.4	4.4	4.4	4.4	4.4
-j 50	29.4	17.4	13.5	4.8	4.4	4.4	4.4	4.4	4.4	4.4	4.4	4.4	4.4
-j 100	25.6	16.9	13.6	6.1	5.0	4.7	4.6	4.5	4.5	4.4	4.5	4.5	4.5
-j 200	21.2	15.7	13.2	7.0	5.7	5.2	4.9	4.8	4.6	4.5	4.5	4.5	4.5
-j 300	18.5	14.8	12.7	7.2	6.1	5.5	5.2	5.0	4.6	4.5	4.5	4.5	4.5
-j 400	16.8	14.0	12.2	7.3	6.3	5.7	5.4	5.2	4.7	4.5	4.5	4.5	4.5
-j 500	15.5	13.3	11.9	7.3	6.4	5.9	5.6	5.3	4.8	4.6	4.5	4.5	4.5
-j 1000	12.0	11.2	10.4	7.2	6.5	6.1	5.8	5.6	5.1	4.7	4.6	4.6	4.6
-j 2000	9.4	9.1	8.8	7.0	6.4	6.1	5.9	5.7	5.3	4.9	4.7	4.7	4.7
-j 3000	8.2	8.1	8.0	6.7	6.3	6.0	5.8	5.7	5.3	5.0	4.8	4.8	4.8
-j 4000	7.6	7.5	7.4	6.5	6.1	5.9	5.8	5.6	5.3	5.0	4.9	4.9	4.9
-j 5000	7.1	7.1	7.0	6.4	6.0	5.8	5.7	5.6	5.3	5.1	4.9	4.9	4.9
-j 10000	6.0	6.0	6.0	5.8	5.7	5.6	5.7	5.4	5.2	5.0	4.9	4.9	4.9

Tab. 4: Effektivströme in Ampere durch die Induktivität in einer LC-Anpassschaltung

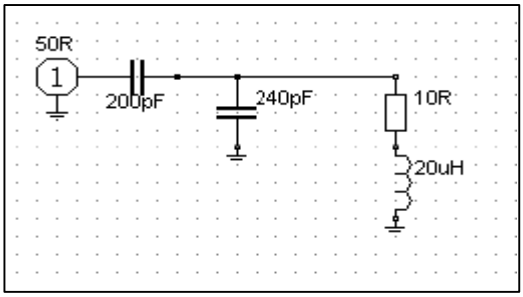

Bild 5

Die Tabelle 4 zeigt sehr deutlich, dass hochohmige Impedanzen geringe Verluste zur Folge haben. Die Verluste einer 2-Element-Anpassschaltung können – allerdings nur bei induktiven Lasten - wesentlich verringert werden, wenn man ganz auf die Induktivität verzichtet und zwei Kapazitäten zur Transformation nach Bild 5 verwendet (siehe unten).

2-Element-Anpassschaltung mit 2 Kapazitäten. Die Anordnung entspricht einem kapazitiven Spannungsteiler und transformiert von 50 Ω auf Realteile der Lastimpedanz kleiner 50 Ω. Bei Güten von etwa Qc = 300 der Kapazitäten sind die Verluste des kapazitiven Spannungsteilers vernachlässigbar gering.

Beispiel 4.4

Berechnung mit Verlusten

Wir berechnen die Tiefpass-Schaltung nach Bild 3B mit Verlusten. Die Abschlussimpedanz sei wieder R2 = 250 Ω, die Quellimpedanz R1 = 50 Ω. Wir befinden uns im Bereich I. Für Xc gilt wegen der Dualität die (Gl 3.1) und damit die oben berechneten Werte X_L = 100 Ω und Xc = 125 Ω.
Geht man von einer Spulengüte von Q_L = 100 aus, errechnet sich der Serien-Verlustwiderstand zu
Rv = X_L / Q_L = 100 Ω / 100 = 1 Ω. Für den parallel zum Kondensator liegenden Verlustleitwert Gc ergibt sich mit der Güte Qc = 500, Gc = 1 / (Xc Q) = 1/ (125 Ω 500) = 16 µS oder umgerechnet als Parallelersatzwiderstand Rp = 62.5 kΩ. Der Verlust dieses Parallel-Widerstandes kann für allgemeine Betrachtungen immer vernachlässigt werden.
Berechnen wir noch die Leistungs-Situation an diesem Tiefpass bei einer verfügbaren Leistung der 50 Ω Quelle von Pv = 1000 W. Die Urspannung der Quelle Uo berechnet sich aus der verfügbaren Leistung
Pv = Uo^2 / (4 R1) zu Uo = 447.21 Volt.
Der Eingangswiderstand vergrößert sich um den Verlustwiderstand der Induktivität auf Rin = 51 Ω. Daraus müsste eigentlich die obige Rechnung für die Elemente L und C neu durchgeführt werden. Die Abweichungen für X_L und Xc sind so gering, dass wir sie vernachlässigen. Der Gesamtlastwiderstand für die Zweipolquelle ist also R = 101 Ω.

Mit der Urspannung (Leerlaufspannung) berechnet sich der Eingangsstrom zu

$$Ie \approx 447.21\ V / 101\ \Omega = 4.42\ A.$$

Die Eingangsleistung des Filters berechnet sich mit dem resultierenden Eingangswiderstand von 51 Ω zu

$$Pin = Pv\ (1 - r_1^2) = 1000\ W\ (1 - 0.000098) = 999.90\ W.$$

Der Verlust durch den Reihenwiderstand der Induktivität von Rv = 1 Ω ist

$$Pv = \underline{Ie}^2\ Rv = (4.42\ A)^2\ \ 1\ \Omega = 19.6\ W.$$

Am Widerstand R2 stehen also noch (bei Vernachlässigung der Verluste des Kondensators von 2 Watt)

$$P_2 = P_1 - Pv = 999.90 - 19.6\ W = 980.29\ W \text{ zur Verfügung.}$$

Die Ausgangsspannung berechnet sich aus der Ausgangsleistung $P_2 = U_2^2$ / R2 zu

$$U_2 = 495\ Veff.$$

und die Spitzenspannung U_2s = 495 V * 1.41 = 698 V.
Die Spannung an der Induktivität wird

$$\underline{U}_L = j\ X_L\ \underline{I}e = j\ 100\ \Omega\ \ *\ 4.42\ A = j\ 442\ V = 442\ V\ e^{j90},$$

die bezogen auf den Strom einen Phasenwinkel von + 90° hat.

Der Wirkungsgrad dieses LC-Tiefpassfilters ist bei Vernachlässigung der Verluste des Kondensators etwa

$$\eta = P_2 / P_1 = 980.29\ W / 999.90\ W = 0.98 \text{ bzw. } 98\ \%.$$

Die Leerlaufbandbreite des Serienkreises ist bei der Frequenz fo = 3.6 MHz mit Q = 100

$$Bo = fo / Q = 3.6\ MHz / 100 = 36\ KHz.$$

Die Betriebsbandbreite mit dem Innenwiderstand von 50 Ω, dem Verlustwiderstand von 1 Ω und dem transformierten Widerstand von ebenfalls 50 Ω (zusammen also 101 Ω) bei der Frequenz fo = 3.6 MHz zu

B_b = Rges / X_L = 101 Ω * 3.6 MHz / 100 Ω = 3636 KHz = 3.623 MHz.

Die Güte des Kreises ist Qo = 2 und die Betriebsgüte entsprechend

Qb = fo / B = 3.6 MHz / 3.636 MHz ≈ 1

und daraus der Wirkungsgrad (bei Vernachlässigung der Verluste des Kondensators) etwa

η = 1 – Qb/Qo = 1 – 0.99/100 = 0.99 bzw. 99 % - wie oben berechnet.

Aus den Werten Xc = 1/ωC = 125 Ω und X_L = ωL = 100 Ω (bei Vernachlässigung des Verlustwiderstandes der Induktivität) kann für die gewünschte Frequenz der Kapazitäts- bzw. Induktivitätswert mit ausreichender Genauigkeit berechnet werden.

Auch aus dem Beispiel 4.4 ist zu ersehen, dass die LC-Anpassschaltung eine verlustarme Anpassung ist. Die Betriebsgüte sollte möglichst klein, die Leerlaufgüte dagegen möglichst groß sein, um die Verluste gering zu halten.

Eine geringe Betriebsbandbreite ist immer ein Zeichen für hohe Verluste, da die Betriebsströme entsprechend Q mal größer werden. Besonders gefährlich sind hohe Betriebsgüten beim Pi- und T-Filter. Unkontrolliertes Abstimmen dieser Anpassschaltungen in Endstufen oder Kopplern unter Last führen zu gefährlich hohen HF-Strömen, die die Kontakte der verwendeten Schalter in den Endstufen ausglühen und unbrauchbar machen. Die Ströme können bei entsprechender Leistung und Fehlabstimmung oberhalb von 100 A liegen.

reelle Last R_L in Ω	3.6 MHz Loss in dB	7.05 MHz Loss in dB	14.2 MHz Loss in dB	21.2 MHz Loss in dB	29.0 MHz Loss in dB
1	0.38	0.38	0.38	0.38	0.38
5	0.16	0.16	0.16	0.16	0.16
10	0.11	0.11	0.11	0.11	0.11
20	0.06	0.06	0.06	0.06	0.06
100	0.05	0.05	0.05	0.05	0.05
200	0.09	0.09	0.09	0.09	0.09
300	0.12	0.12	0.12	0.12	0.12
400	0.14	0.14	0.14	0.14	0.14
500	0.16	0.16	0.16	0.16	0.16
1000	0.23	0.23	0.23	0.23	0.23
5000	0.52	0.52	0.52	0.52	0.52
10000	0.73	0.73	0.73	0.73	0.73

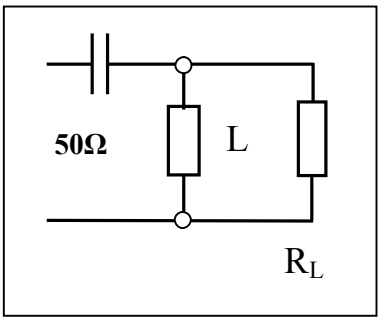

2-Element Anpassschaltung C-L

Tab. 5: Verluste einer 2-Element-Anpassschaltung als Funktion der Frequenz und reellen Lasten bei Transformation auf 50 Ω. Die Güten für Berechung sind: Q_L = 100, Qc = 200.

Wie aus der Tab. 5 ersichtlich sind die Verluste einer 2-Element-Anpassschaltung bei reellen Lasten vernachlässigbar, unabhängig von der Frequenz und nur eine Funktion von Last- und Quellwiderstand. Der minimale Verlust wird immer dann erreicht, wenn der Abschlusswiderstand dem Innenwiderstand der Quelle entspricht. Dann könnte, allerdings nur für diese Frequenz, die Anpassschaltung entfallen.

Der Vorteil der LC-Anpassung ist, dass die Kombination von Kapazität und Induktivität eineindeutig ist und nicht mehrdeutig wie bei einer Anpassschaltung mit 3-Elementen z.B. Pi- oder T-Filter.

Werte für den Gesamtverlust bis etwa 1 dB können im Kurzwellenbereich akzeptiert werden. Dabei bedeutet 1 dB immerhin einen Verlust von rund 20 %. Im UKW-Bereich sind solche Werte wegen der Verschlechterung des Rauschmaßes nicht mehr akzeptabel.

Die Verluste in der Induktivität können durch Verbesserung der Leerlauf-Spulengüte verringert werden. Bei einer Güteerhöhung von 100 auf 200 werden die Verluste halbiert.

Die Grenze der Spulengüte liegt - wegen des Skineffektes - bei etwa 300. Besondere Aufmerksamkeit gilt immer der Ausführung der Spulen in Anpassschaltungen - besonders die Oberfläche sauberst geschliffen und vielleicht vergoldet oder wegen der besseren Leitfähigkeit versilbert mit dem Nachteil der Oxidation.

Ist die Lastimpedanz induktiv und der Realteil kleiner als die Quellimpedanz, kann bei Verwendung der CC-Anpassschaltung der Verlust der Anpassschaltung gänzlich vernachlässigt werden. Auch bei der symmetrischen Ausführung der CC-Anpassschaltung entfällt der Balun. Dazu ist wieder die Längskapazität im Wert zu verdoppeln und doppelt auszuführen.

Bei induktiven und kapazitiven Lasten gestaltet sich die Berechnung ein wenig umfangreicher. Um nicht lange rechnen zu müssen, zeigen die beiden nachfolgenden Tabellen 6 und 7 die Dimensionierung von L und C für induktive und kapazitive Lasten.

Beispiel 4.5
LC-Anpassschaltung bei induktiven Lasten mit Q_L = 50 und fo = 3.6 MHz. Die Blind-Elemente L in uH, C in pF. Beispiel 13u/1023p heißt 13 uH in Serie und 1023 pF gegen Masse, während 2609p/0.23u heißt 2609 pF in Serie und 0.23 uH gegen Masse. Der dritte Wert im Feldelement ist der Verlust L in dB.

Realteil in Ω → Imaginärteil in Ω	3LH 1 Ω	5 Ω	10 Ω	100 Ω	200 Ω	300 Ω	400 Ω	500 Ω	1000 Ω	2000 Ω	3000 Ω	4000 Ω	5000 Ω
j 10	2.18u 4828p 0.18	2609p 0.23u 0.11	1737p 0.45u 0.11	2.3u 498p 0.1	3.7u 403p 0.17	4.84u 344p 0.21	5.7u 304p 0.25	6.4u 276p 0.29	9.2u 208p 0.42	13.3u 140p 0.60	16.2u 118p 0.73	17.8u 104p 0.85	19.7u 98.2p 0.51
j 50	13.7u 1023p 1.05	6.4u 1151p 0.37	4.4u 1209p 0.24	2.69u 619p 0.12	3,92u 436p 0.18	4.92u 360p 0.22	5.75u 314p 0.26	6.5u 282p 0.29	9.2u 204p 0.42	13.3u 144p 0.60	16.2u 118p 0.73	17.8u 108p 0.85	19.7u 98.3p 0.95
j 100	24.7u 520p 2.02	13u 591p 0.76	9.16u 641p 0.50	3.77u 613p 0.17	4.34u 451p 0.20	5.14u 370p 0.23	5.8u 320p 0.26	6.5u 287p 0.30	9.2u 206p 0.42	13.3u 144p 0.60	16.2u 119p 0.73	17.8u 108p 0.85	19.7u 98.4p 0.95
j 200	41u 269p	24u 303p 1.49	17.5u 330p 1.00	6.4u 452p 0.30	5.69u 413p 0.26	5.95u 360p 0.27	6.4u 319p 0.29	6.9u 288p 0.32	9.4u 207p 0.43	13.3 144p 0.60	16.2u 120p 0.74	17.8u 109p 0.85	19.7u 98.5p 0.95
j 300	52u 185p 3.72	33u 207p 2.19	24.9u 225p 1.49	9.17u 335p 0.44	7.38u 347p 0.34	7.08u 328p 0.33	7.2u 302p 0.33	7.5u 239p 0.34	9.6u 205p 0.44	13.3u 145p 0.60	16.3u 120p 0.74	17.8u 109p 0.85	19.7u 98.4p 0.95
j 400	59u 143p 5.18	40u 159p 2.86	31.5u 172p 1.97	12u 264p 0.58	9.18u 291p 0.43	8.38u 291p 0.39	8.2u 279p 0.38	8.3u 264p 0.38	9.9u 205p 0.45	13.3u 145p 0.61	16.3u 120p 0.74	17.9u 109p 0.85	19.7u 98.5p 0.95
j 500	65u 118p 6.45	47u 130p 3.5	37.3u 141p 2.43	14.5u 217p 0.72	11u 248p 0.53	9.78u 257p 0.46	9.3u 254p 0.43	9.1u 24.7p 0.43	10.3u 201p 0.47	13.7u 145p 0.61	16.4u 119p 0.75	18u 109p 0.87	19.8u 98.7p 0.96
j 1000	80u 68p 7.57	68u 73p 6.31	58u 77p 4.57	26,6u 117p 1.42	20u 140p 1.01	17u 154p 0.83	15.3u 163p 0.74	14.3u 169p 0.68	12.9u 170p 0.47	14.2u 138p 0.67	17u 117p 0.78	18.3u 108p 0.88	20.08u 98.3p 0.97
j 2000	90u 43p 11.78	84u 45p 10.43	78u 47p 8.04	45u 65p 2.78	36u, 77p 1.97	30u 86p 1.61	27u 93p 1.41	24.8u 99p 1.27	19.7u 116p 1.27	18.6u 114p 0.86	19.3u 106p 0.89	19.7u 109p 0.95	21.08u 95.1p 1.03
j 3000	93u 35p 16.83	33u 207p 13.34	86u 37p 10.6	59u 48p 4.07	47u 56p 2.91	41u 62p 2.39	37u 67p 2.07	24.2u 79p 1.86	26.6u 86.3p 1.37	23.4u 93p 1.09	23u 93p 1.05	21.7u 94.4p 1.07	22.6u 89p 1.11
j 4000	95u 32p 20.03	93u, 32p 15.56	90u 32p 12.77	68u 40p 5.27	57u 45p 3.81	50u 50p 3.14	46u 54p 2.73	42u 57p 2.45	33u 69p 1.78	28u 77p 1.36	26u 80p 1.24	24.3u 86p 1.21	24.5u 83.6p 1.22
j 5000	96u 29p 22.37	94u, 30p 17.34	93u 30p 14.48	75u 35p 6.38	64u 39p 4.68	58u 43p 3.87	53u 46p 3.38	49u 48p 3.03	39u 58p 2.19	33u 65p 1.63	30u 70p 1.44	27u 77p 1.37	26.7u 77.3p 1.35
j 10000	98u 24p 24.21	98u 24p 23.09	97u 25p 20.12	90u 26p 10.78	84u 28p 8.37	79u 29p 7.11	75u 30p 6.3	72u 31p 5.72	61u 36p 4.18	58u 37p 3.09	30u 43p 2.56	40.8u 51.6p 2.29	38.6u 54p 2.13

Tab. 6: LC - Anpassschaltung bei induktiven Lasten $\underline{Z}$ = R + j X

Aus Tab. 6 ist ersichtlich, dass bei hochohmigen Impedanzen fast immer die gleichen Werte von Induktivität und Kapazität notwendig sind, um Anpassung zu erreichen. Die Schaltung ist breitbandig und hat geringe Verluste.

Beispiel zur Tabelle 6:
Um eine Lastimpedanz von $\underline{Z}$ = 3000 Ω + j 5000 Ω an 50 Ω anzupassen sind eine Serieninduktivität von 30 uH und eine Parallelinduktivät von 70 pF erforderlich. Der Verlust ist L = 1.44 dB. Bei niederen Impedanzpegeln sind hohe induktive Anteile d i e Verlustbringer. Daher ist eine Kompensation dieser Blindanteile vor der Anpassschaltung unumgänglich.

Beispiel zur Tabelle 6:
Eine Lastimpedanz von Z = 5 Ω + j 1000 Ω soll auf 50 Ω angepasst werden. Es ist eine Serieninduktivität von 68 uH und eine Parallelkapazität von C = 73 pF erforderlich. Der Verlust in der Anpassschaltung ist mit L = 6,31 dB enorm hoch. Von 1000 Watt Eingangsleistung am Filtereingang werden rund 766 Watt in der Schaltung in Wärme umgesetzt. Eine Verminderung der Verluste kann nur durch eine höhere Spulengüte erreicht werden. Eine Verbesserung der Spulengüte von 50 auf 100 verringert die Verluste immerhin um 365 Watt. Hier lohnt sich der Aufwand.

Beispiel 4.6
LC-Anpassschaltung bei kapazitiven Lasten mit Q_L = 50 und fo = 3.6 MHz. Die Blind-Elemente L in uH, C in pF. Beispiel: 1091p /0.41u heißt Serienkapazität von 1091 pF und 0.41 uH gegen Masse. Der dritte Wert ist der Verlust der Anpassschaltung L in dB.

Realteil in Ω → / Imaginärteil in Ω	3LH 1 Ω	5 Ω	10 Ω	100 Ω	200 Ω	300 Ω	400 Ω	500 Ω	1000 Ω	2000 Ω	3000 Ω	4000 Ω
-j 10	1091p 0.41u 0.87	0.74u 8000p 0.28	1705p 1.35u 0.27	895p 4.02u 0.10	522p 4.9u 0.17	406p 5.73u 0.22	345p 6.45u 0.25	305p 7.10u 0.29	213p 9.66u 0.42	152p 13.2u 0.60	125p 15.8u 0.73	99.2p 19.8u 0.95
-j 50	190p 1.83u 3.48	335p 1.67u 1.05	470p 1.61u 0.60	743p 3.19u 0.16	504p 4.51u 0.19	401p 5.47u 0.23	342p 6.26u 0.26	304p 6.9u 0.30	213p 9.59u 0.42	152p 13.2u 0.60	125p 15.8u 0.73	99.2p 19.3u 0.95
-j 100	119p 3.49u 5.54	178p 3.19u 1.96	232p 2.98u 1.17	529p 3.19u 0.25	456p 4.35u 0.23	384p 5.31u 0.25	334p 6.12u 0.28	299p 6.83u 0.31	212p 9.51u 0.43	151p 13.1u 0.60	125p 15.8u 0.74	99.2p 19.9u 0.95
-j 200	80.6p 6.49u 8.19	104p 6.03u 3.45	128p 5.64u 2.18	312o 4.3 0.45	349p 4.73u 0.43	332p 5.43u 0.32	307p 6.13u 0.33	284p 6.79u 0.34	200p 9.44u 0.44	151p 13.1u 0.61	125p 15.7u 0.74	99p 19.8u 0.95
-j 300	65.9p 9.18u 9.97	79.8p 8.63u 4.64	94.1p 8.13u 3.05	219p 5.75u 0.66	270p 5.59u 0.45	280p 5.94u 0.40	273p 6.45u 0.39	261p 6.99u 0.39	205p 9.47u 0.46	150p 13.0 0.61	125p 15.7u 0.74	99p 19.8u 0.95
-j 400	57.7p 11.63u 11.38	67.1p 11.0u 5.64	77p 10.5u 3.82	170p 7.3u 0.86	217p 6.65u 0.58	237p 6.6u 0.49	241p 6.98u 0.45	237p 7.37u 0.44	198p 9.55u 0.48	149p 13.0u 0.62	125p 15.5u 0.75	99p 19.8u 0.96
-j 500	52.4p 11.89u 12.43	59.2p 13.26u 6.50	66.6p 12.6u 4.51	140p 8.8u 1.06	181p 7.79u 0.70	204p 7.56u 0.58	213p 7.64u 0.52	215p 7.9u 0.50	192p 8.72u 0.51	148p 13.1u 0.63	124p 15.6u 0.76	98.9p 19.8u 0.96
-j 1000	40p 23.2u 26.11	42.5p 22.5u 9.65	45.4p 21.8u 7.2	78.8p 16u 2.02	101p 13.6u 1.34	118p 12.4u 1.06	130p 11.7u 0.91	139p 11.4u 0.82	153p 11.4u 0.68	137p 13.7u 0.71	120p 16u 0.80	97.7p 19.8u 0.98
-j 2000	32p 36.1u 20.2	32.9p 35.6u 13.44	33.9p 24.9u 10.7	48.0p 27.9u 3.72	59p 24.3u 2.53	67.7p 21.9u 2.01	75p 20.4u 1.72	59.4p 26.5u 2.21	101p 16.6u 1.10	110p 16.2u 0.92	106p 17.4u 0.93	93.2p 20.5u 1.05
-j 3000	28.7p 45u 22.7	29.1p 44.5u 15.92	29.7p 44u 13.07	37.8p 37.2u 5.18	44.7p 32.9u 3.62	50.3p 30.1u 2.91	55.2p 28.1u 2.5	59.4p 26.5u 2.21	68p 11.4u 0.68	89.4p 19.7u 1.19	92.2p 19.8u 1.11	87p 21.6u 1.15
-j 4000	26.8p 51.6u	27.1p 51.2u	27.5p 50.7u	32.8p 44.5u	41.7p 37.7u	41.7p 37.7u	45.2p 34.8u	48.8p 33u	60.6p 27.6u	74.4p 23.6u	80.1p 25.8u	80.3p 23.2u

	24.69	17.8	14.89	6.45	3.76	3.76	3.24	2.88	2.02	1.49	1.32	1.27
-j 5000	25.6p 56.7u 26.93	25.8p 56.4u 19.3	26.1p 56.0u 16.37	30.1p 50.4u 7.57	36.5p 43.1u 4.55	36.5p 43.1u 4.55	39.3p 40.7u 3.94	41.7p 38.7u 3.52	51.6p 32.6u 2.47	63.9p 27.4u 1.79	70.4p 25.5u 1.55	73.8p 25.1u 1.41

Tab. 7: LC – Anpassschaltung bei kapazitiven Lasten $\underline{Z}$ = R – j X

Aus der Tab. 7 ist ersichtlich, dass bei hochohmigen, kapazitiven Lasten fast immer die gleichen Werte von Induktivität und Kapazität notwendig sind um Anpassung zu erreichen. Die Schaltung ist breitbandig und hat geringe Verluste. Hochohmigkeit kann immer durch die Wahl des Wellenwiderstandes und der Länge der Zuleitung erreicht werden.

Beispiel zur Tabelle 7:
Um eine Lastimpedanz von $\underline{Z}$ = 3000 Ω - j 5000 Ω an 50 Ω anzupassen sind eine Serienkapazität von Cs = 70.4 pF und eine Parallelinduktivät von Lp = 25.5 uH erforderlich. Der Verlust ist Lv = 1.55 dB. Bei niederen Realteilen sind hohe kapazitive Anteile ***die*** Verlustbringer. Eine Kompensation vor der Anpassschaltung ist daher notwendig.

Beispiel zur Tabelle 7:
Eine kapazitive Last von $\underline{Z}$ = (5 - j 1000) Ω soll auf 50 Ω angepasst werden. Es ist eine Serienkapazität von 42.5 pF und eine Parallelinduktivität von L = 22.5 uH erforderlich. Der Verlust in der Anpassschaltung ist mit L = 9.65 dB, enorm hoch. Von 1000 Watt Eingangsleistung am Filtereingang werden rund 890 Watt in der Schaltung in Wärme umgesetzt. Eine Verminderung der Verluste in der Anpassschaltung kann nur durch eine höhere Spulengüte erreicht werden. Die Verbesserung der Spulengüte von Q_L = 50 auf 100 verringert die Verluste immerhin um 445 Watt. Wird vor der Anpassschaltung eine Kompensation durch die richtige Länge der Zuleitung oder durch andere Maßnahmen erreicht, hat die Schaltung nur noch rund 0.28 dB Verlust.

Bemerkung:
Die Verluste einer Anpassschaltung sind von deren Lastimpedanz abhängig. Deshalb ist die Ermittlung der Verluste eines Kopplers durch Messung von Eingangsleistung und Ausgangsleistung an einem Dummy-Load natürlich falsch. Diese Messung ergibt nur die Verluste des Kopplers für diese spezielle Last. Verluste in größerem Maße entstehen aber erst bei induktiven- und besonders bei kapazitiven Lasten.

4.3 Symmetrische LC-Schaltungen

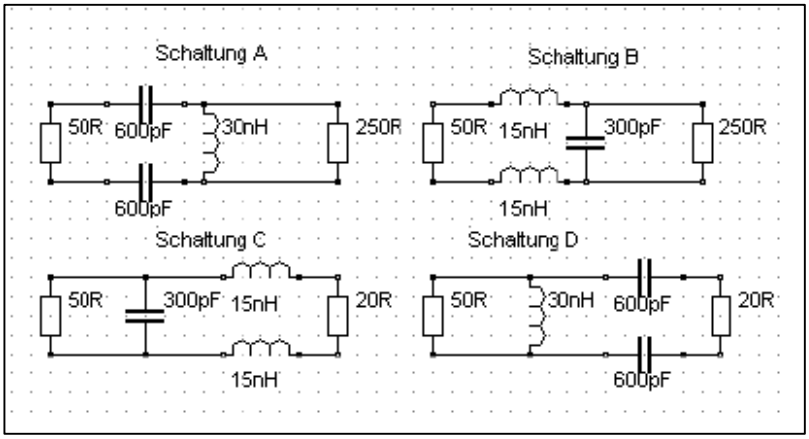

Bild 6

LC-Anpassschaltungen sind einfach und verlustarm. Das gilt auch für symmetrische LC-Anpassschaltungen entsprechend Bild 6.

Die Berechnung erfolgt entsprechend der (Gl 3.1 bis 3.4). Dabei sind bei der gleichwertigen symmetrischen Schaltung die Kapazitätswerte zu verdoppeln und die Induktivitätswerte zu halbieren. Beispielsweise muss bei der symmetrischen Schaltung nach Bild B der für die unsymmetrische Schaltung berechnete Induktivitätswert halbiert werden, da die beiden Induktivitäten in Reihe liegen.

4.4 Die CC-Anpassung

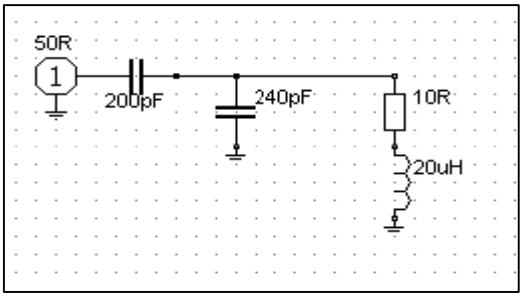

Bild 7

Anpassung induktiver Lastimpedanzen ganz ohne (verlustbehaftete) Induktivitäten

Anpassschaltungen nach Bild 7 mit 2 Kapazitäten sind kapazitive Spannungsteiler. Die Verluste in den Kapazitäten sind vernachlässigbar gering, da die Güten der heute zur Verfügung stehenden variablen Kondensatoren sehr hoch sind.

Der kapazitive Spannungsteiler in Bild 7 transformiert in erster Näherung den Generatorwiderstand im quadratischen Verhältnis der Kapazitäten $ü = C_2 / (C_1 + C_2)$ parallel zur Lastimpedanz auf einen kleineren Wert. C_1 ist dabei die Kapazität gegen Masse. In dem obigen Beispiel wird die Impedanz des Generators auf

$$Rg = 50\ \Omega\ (\ 200 / (200 + 240\ )^2 = 10.33\ \Omega.$$

verkleinert.

Wir haben also einen Ersatzserienkreis bestehend aus dem Reihenwiderstand von Rs = (10 + 10.33)Ω, der Ersatzkapazität von C = 440 pF und der Induktivität von L = 20 uH. Daraus ergibt sich die Serien-Resonanzfrequenz des Ersatzkreises fo = 1.697 MHz und deren Betriebsbandbreite B = R / 2π L = (10 + 10.33) Ω / 2π 20 uH = 161 KHz.

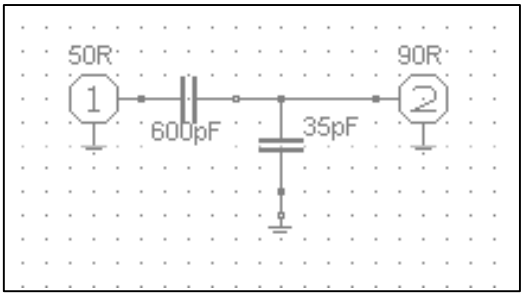

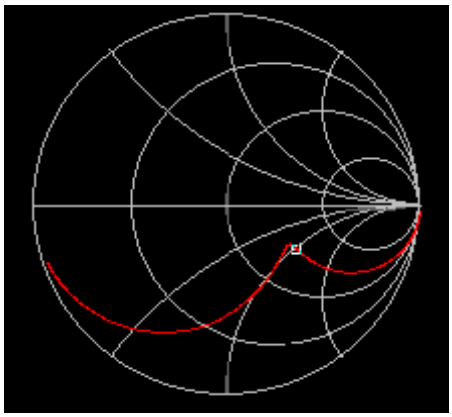

Bild 8 und 9

Der kapazitive Spannungsteiler mit rein ohmscher Belastung nach Bild 8 hat einen Impedanzverlauf ausschließlich im kapazitiven Bereich der komplexen Ebene entsprechend Bild 8.
Zur Resonanz ist daher immer eine (verlustbehaftete) Induktivität notwendig.

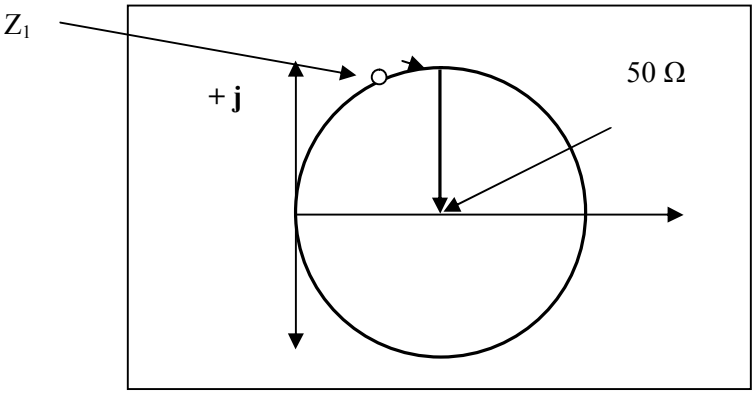

Bild 10

Bild 10 zeigt den Weg in der komplexen Ebene mit der Transformation der Impedanz $\underline{Z}_1$ mit induktivem Anteil auf 50 Ω reell durch eine Serien- und eine Parallelkapazität, wie in Bild 7.

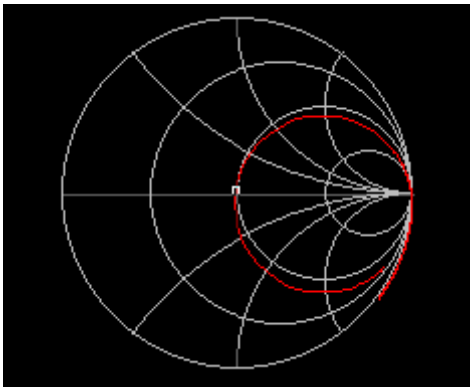

Bild 11

Den Impedanzverlauf zwischen 1 und 15 MHz der Schaltung nach Bild 6 zeigt das Bild 11. Der Marker ist der 50-Ω-Punkt der Anpassung.

Voraussetzung für eine CC-Kombination zur verlustarmen Anpassung ist - wie auch aus Bild 9 ersichtlich - eine induktive Last, deren Realteil kleiner oder gleich dem Realteil der Quellimpedanz ist. Geht man bspw. von einer 50- Ω-Systemimpedanz aus, gibt es drei Bereiche

Bereich I
Realteil der Lastimpedanz kleiner 50 Ω

Es gilt die Reihenfolge Serienkondensator - Kondensator parallel zur Lastimpedanz (siehe Bild 8).

Bereich II
Realteil der Lastimpedanz gleich 50 Ω

Dabei ist nur ein Kondensator in Reihe zur Kompensation auf 50 Ω erforderlich. Aus der Beziehung $Xc = X_L$ kann der Wert der notwendigen Induktivität errechnet werden.

Bereich III
Realteil der Lastimpedanz größer als 50 Ω

Eine Transformation auf 50 Ω reell ist ohne zusätzliche Induktivität nicht möglich (siehe auch Bild 9). Eine induktive Last mit einem Realteil kleiner als die Quellimpedanz kann immer durch die richtige Wahl von Wellenwiderstand und Länge der Antennenzuleitung erreicht werden. Damit die Antennenzuleitung transformieren kann, muss der Wellenwiderstand der Zuleitung einen anderen Wert als die Abschlussimpedanz der Antenne haben. Wird eine Antenne oberhalb ihrer Resonanzfrequenz und mit einer Paralleldraht-Zuleitung betrieben, so dass die Eingangsimpedanz der Leitung induktiv ist, ist die Anwendung der CC-Anpassschaltung sinnvoll. Die Länge der Zuleitung kann aus dem Leitungsdiagramm oder auch durch Rechnung ermittelt werden.

5. Reaktanzsätze nach Foster

Um bei einer gewählten Schaltung aus beliebig vielen Blindelementen sofort übersehen zu können, welche Resonanzfrequenzen, in welcher Anzahl und Reihenfolge vorhanden sind, nützen die Reaktanzsätze von Foster.

Satz 1
Die Anzahl der Resonanzen ist gleich der Anzahl der unabhängigen Blindelemente minus 1.

Beispiel: 5.1
Eine Anpassschaltung hat 3 unabhängige Blind-Elemente wie beim Pi – Filter. Die Anzahl der Resonanzen ist 3 –1 = 2.

Satz 2
Die Resonanzen wechseln sich ab. Auf eine Serienresonanz folgt immer eine Parallelresonanz usw.
Es können also nicht zwei Serienresonanzen aufeinander folgen oder zwei Parallelresonanzen.

Satz 3
Die Steigung des Impedanzverlaufes ist immer positiv – mit zunehmender Frequenz wird die Impedanz größer.

Den grundsätzlichen Impedanzverlauf einer Schaltung findet man durch eine einfache Überlegung. Betrachtet man eine Schaltung bei sehr tiefen Frequenzen sind die Induktivitäten praktisch ein Kurzschluss, es existieren nur die Kapazitäten. Bei sehr hohen Frequenzen sind die Kapazitäten praktisch kurzgeschlossen und die Induktivitäten haben eine unendliche Impedanz und damit wirkungslos. Daraus ergibt sich im Impedanzverlauf sofort, ob die erste Resonanz eine Serien- oder eine Parallelresonanz ist.

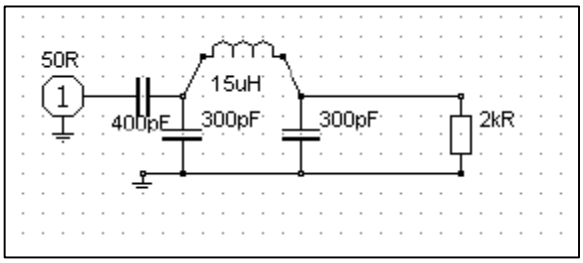

Bild 12

Dazu sehen wir uns als Beispiel die willkürlich gewählte Schaltung nach Bild 12 an.

Die Schaltung nach Bild 12 ist ein Pi-Filter mit vorgeschalteten kapazitivem Spannungsteiler, der die Quellimpedanz auf Werte unterhalb von 50 Ω transformiert.

Die Schaltung hat 3 unabhängige Blindelemente. Die beiden Kapazitäten im Pi-Filter Eingang liegen zueinander parallel und können zu einer Ersatzkapazität vereint werden. Sie zählen daher nur als ein freies Blindelement.

Nach Foster Satz 1 sind also drei Blindelemente vorhanden und somit 2 Resonanzen. Bei tiefen Frequenz ω gegen 0 ist die Schaltung kapazitiv. Daraus folgt: Die erste Resonanz im Impedanzverlauf muss eine Serienresonanz sein. Danach folgt eine Parallelresonanz. Bei der Frequenz ω gegen ∞ ist der Eingang praktisch kurzgeschlossen, die Eingangsimpedanz geht gegen 0.
Damit kann sofort der Impedanzverlauf gezeichnet werden.

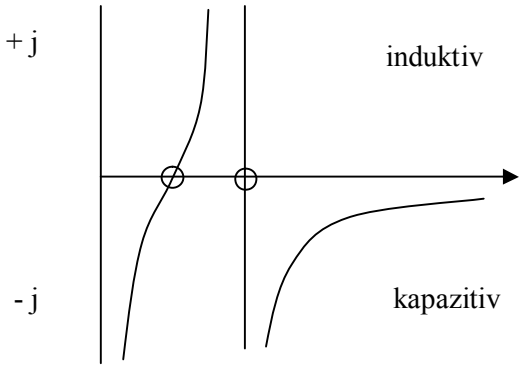

Bild 13

Bild 13 zeigt den prinzipiellen Impedanzverlauf der Schaltung nach Bild 12 in der komplexen Ebene. Die im Pi-Filter wirksamen Kapazitäten C = 300 pF nach Bild 12 liegen in Reihe und sind der Induktivität parallel geschaltet. (Man sieht es besser, wenn man die Schaltung etwas umzeichnet und die Masseverbindung zwischen den beiden Kapazitäten auf Null verkleinert und diese beiden Kapazitäten gegen Masse um 90 Grad dreht). Das bedeutet, dass die im Kreis wirksame Kapazität immer kleiner ist als die kleinste Einzelkapazität und die Abstimmung unübersichtlich macht (siehe Abschnitt 8).

6 Der Quality-Faktor oder die Güte Q

6.1 Die Güte von Bauteilen

Für Elemente die Energie speichern können, wie Induktivitäten, Kapazitäten und Leitungen ist der Quality-Factor Q von Interesse. Dieser beschreibt auf einfache Weise die Verluste des Bauteils. Je höher die Güte, umso geringer sind die Verluste. Die Güte Q kann aus der Beziehung

$$Q = |X(\omega)| / R(\omega) = |B(\omega)| / G(\omega) \qquad \text{(Gl 6.1)}$$

berechnet werden.
Mit Rs als Serienersatzwiderstand der Induktivität und Rp als Parallelersatzwiderstand des Kondensators, die die Verluste repräsentieren, ergeben sich folgende Zusammenhänge für die Güte

$$Q = Xs/Rs = \omega\, Ls/Rs = 1/\omega\, Cs = Rp/Xp = Rp/\omega Lp = Rp\, \omega Cp = \sqrt{L/C} / Rs = Rp / \sqrt{L/C}$$

(Gl 6.2)

Generelle Zusammenhänge	Q größer 10	Q kleiner 1/10	oder auch aus Spalte 1	Q größer 10	Q kleiner 1/10
$Rs = Rp / (1+Q^2)$	$Rs \approx Rp / Q^2$	$Rs \approx Rp$	$Rp = Rs (1+Q^2)$	$Rp \approx Rs\, Q^2$	$Rp \approx Rs$
$Xs = Xp\, Q^2 / (1+Q^2)$	$Xs \approx Xp$	$Xs \approx Xp\, Q^2$	$Xp = Xs(1+Q^2)/Q^2$	$Xp \approx Xs$	$Xp \approx Xs / Q^2$
$Ls = Lp / Q^2 / (1+Q^2)$	$Ls \approx Lp$	$Ls \approx Lp\, Q^2$	$Lp = (1+Q^2)/Q^2$	$Lp \approx Ls$	$Lp \approx Ls / Q^2$
$Cs = Cp\, (1+Q^2) / Q^2$	$Cs \approx Cp$	$Cs \approx Cp / Q^2$	$Cp = Cs\, Q^2/(1+Q^2)$	$Cp \approx Cs$	$Cp \approx Cs\, Q^2$
$Q = fo / (f_2 - f_1) = fo/B$			$B = fo / Q$		
$Rs = B\, Xs = Xs\, (f_2 - f_1)$			$B = Rs / Xs$		
$Rp = Xc / B = Xc / (f_2 - f_1)$			$B = Xc / Rp$		

Tab 8 zeigt die Zusammenhänge für die Güte Q von verlustbehafteten Bauteilen

6.2 Die Güte komplexer Netzwerke aus Induktivitäten und Kapazitäten

Für ein beliebiges Netzwerk aus Blindelementen und Verlustwiderständen oder Leitwerten kann die Güte ebenfalls nach (Gl 6.1)

$$Q = |X(\omega)| / R(\omega) = |B(\omega)| / G(\omega)$$

berechnet werden. Dabei ist

$$\underline{Z}(\omega) = R(\omega) + j\, X(\omega) \qquad \text{(Gl 6.3)}$$

bzw.

$$\underline{Y}(\omega) = G(\omega) + j\, B(\omega). \qquad \text{(Gl 6.4)}$$

Beispiel 6.1

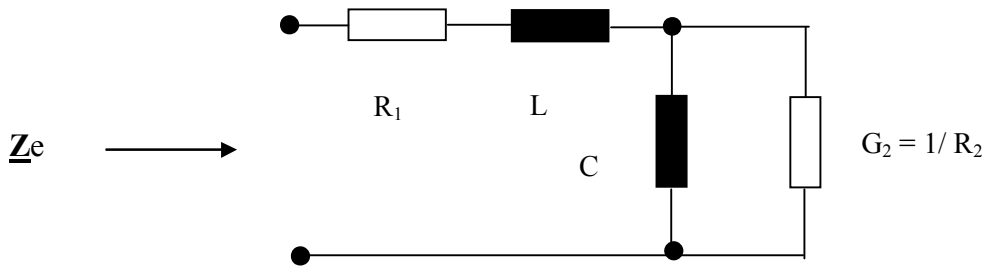

Für die folgende LC-Schaltung ist die Güte Q zu bestimmen.

Dabei sei R_1 der Verlustwiderstand der Induktivität L und $G_2 = 1/R_2$ der Verlustleitwert der Kapazität. Wir berechnen zuerst den komplexen Widerstand der Parallelschaltung aus R_2 und C. Dann addieren wir zum Realteil den Widerstand R_1 und zum Imaginärteil den induktiven Widerstand $j\omega L$.
Wir erhalten nach ein wenig Rechnung

$$\underline{Z}e = R_1 + R_2 / [\,1 + (\omega R_2 C)^2] \;+\; j\,[\omega L_1 - R_2^2 \omega C / [\,1 + (\omega R_2 C)^2]]. \qquad \text{(Gl 6.5)}$$

Nach (Gl 6.4) erhalten wir mit der Abkürzung $G_2 = 1/R_2$ wird

$$Q = \{\omega L G_2 [1 + (\omega C / G_2)^2\,] - (\omega C/G)\} \;/\; \{\,R_1 G_2 [\,1 + (\omega C / G_2)^2] + 1\,\}]. \qquad \text{(Gl 6.6)}$$

Und mit den bekannten Zusammenhängen $X_L = \omega L$, $Xc = 1 / \omega C$ und $R_2 = 1 / G_2$ wird daraus

$$Q = X_L/R_2\,[1 + (R_2/Xc)^2] - (R_2/Xc\,) \;/\; \{(\,R_1/R_2)\;[1 + (R_2/Xc)^2] + 1\} \qquad \text{(Gl 6.7)}$$

6.3 Verlustleistung eines Kondensators

Aus der Güte kann die Verlustleistung eines Bauteiles berechnet werden. Sie ist wichtig für die Dimensionierung und technische Ausführung. Das einfachste Ersatzbild eines Kondensators unterhalb seiner Resonanzfrequenz ist die Parallelschaltung eines frequenzabhängigen Verlustleitwertes Gc und der eigentlichen Kapazität C. Die Güte berechnet sich nach (Gl 6.4) aus Suszeptanz und Verlustleitwert Gc

$$Q = 1 / \tan\delta = \omega C / Gc \quad \text{oder auch der Verlustleitwert } Gc = \omega C * \tan\delta. \qquad \text{(Gl 6.10)}$$

Für kleine Winkel (hohe Güte) von δ gilt $\tan\delta \approx \delta$ mit $\delta = 1 / Qc$ und die Verlustleistung ist

$$Pv = Ueff^2\,Gc = Ueff^2\,\omega C * \tan\delta \approx U^2\,\omega C * \delta = Ueff^2\,\omega C / Q. \qquad \text{(Gl 6.11)}$$

Da die Güten der Dreh- oder Vakuumkondensatoren in der Größenordnung von 300 bis 1000 liegen, kann die Verlustleistung eines Kondensators in einem Anpassnetzwerk in der Praxis – wie oben beschrieben – im Verhältnis zu der Verlustleistung der notwendigen Induktivitäten vernachlässigt werden. Allerdings ist bei Dreh-Kondensatoren, deren Kapazität proportional zu der eingedrehten Fläche ist, die Durchbruchsfeldstärke der Luft - unter Normalbedingungen - von etwa 30 KV/cm zu berücksichtigen – also Umax gleich 3000 V pro mm.

6.4 Verlustleistung einer Induktivität

Das einfachste Ersatzbild einer Induktivität unterhalb seiner Eigenresonanz ist die Serienschaltung eines frequenzabhängigen Verlustwiderstandes Rs und der eigentlichen Induktivität L. Die Güte berechnet sich nach (Gl 6.4)

$$Q = 1 / \tan\delta = \omega L / Rs \quad \text{oder auch der Verlustwiderstand } Rs = \omega L * \tan\delta. \qquad \text{(Gl 6.12)}$$

Für kleine Verlustwinkel δ gilt $\tan\delta \approx \delta$ mit $\delta = 1 / Qi$.

Die Verlustleistung einer Induktivität ist

$$Pv = Ieff^2 * Rs = Ieff^2\, \omega L * \tan\delta \approx Ieff^2\, \omega L * \delta = Ieff^2\, \omega L / Qi \qquad \text{(Gl 6.13)}$$

Da die Güte einer Induktivität begrenzt ist und etwa maximal Q = 300 ist, ist die Verlustleistung einer Induktivität maßgebend für die Verluste einer Anpassschaltung. Der Verlustwiderstand erhöht sich bei zunehmender Frequenz durch den Skin-Effekt.

6.5 Die Güte resonanter Netzwerke

Die Güte resonanter Netzwerke wird auf die Resonanzfrequenz fo bezogen. Beim Serienkreis ergibt sich diese aus der Beziehung

$$Q = (2\pi\, fo\, L) / Rs = fo / B \qquad \text{(Gl 6.14)}$$

und beim Parallelkreis zu

$$Q = (2\pi\, fo\, C) / Gp = fo / B \qquad \text{(Gl 6.15)}$$

$$Q = fo / (f_2 - f_1) = fo / B \qquad \text{(Gl 6.16)}$$

oder auch mit der Bandbreite $B = |f_2 - f_1|$ für den Serienkreis

$$Rs = X_L / Q = X_L (f_2 - f_1) / fo \qquad \text{(Gl 6.17)}$$

und für den Parallelkreis

$$Rp = Q * Xc\, o = Xc\, fo / B = Xc\, fo / (f_2 - f_1)$$

Messtechnisch wird die Bandbreite durch Messung der Resonanz-Spannung am Kreis ermittelt. Man misst den Maximalwert der Spannung mit einem hochohmigen Voltmeter bei Resonanz und dann bei zwei Punkten ober- und unterhalb der Resonanzfrequenz, bei denen die Resonanzspannung auf den 1/ Wurzel 2-fachen Wert abgefallen ist. Die Differenz der beiden zugeordneten Frequenzwerte ergibt die Bandbreite und daraus die Güte Q = fo / B. Dazu muss der Serienkreis mit einer sehr niederohmigen Spannungsquelle, der Parallelkreis mit sehr hochohmigen Quellwiderstand für Konstantstrom betrieben werden. So hat z.B. ein Parallelkreis an einer niederohmigen Quelle keine Spannungsresonanz, sondern nur eine Stromresonanz.

Für die Spannung an einem der Blindelemente gilt am Serienkreis mit niederohmiger Konstantspannungs-quelle

$$Uc = U_L = U_1 \sqrt{(1 + Q^2)}$$

Bei Güten Q < 10 kann die Güte mit einem Vector-Impedanzmeter bestimmt werden. Dazu bestimmt man bei dem Phasenwinkel von 0 Grad die Resonanzfrequenz fo und dann die Frequenz bei einem Phasenwinkel

von 45 Grad. Aus der Beziehung

$$Q = [fo / ((2* (f2 – fo))] – 0.5$$

kann die Güte bestimmt werden.

Die Resonanzüberhöhung am Schwingkreis ist genaugenommen nicht Q mal größer, sondern Q`= Q + 1/2Q mal. Bei Güten größer 10 ist der Unterschied gering und fällt in der Praxis nicht ins Gewicht.

Beispiel 6.2

Wir dimensionieren einen LC-Tiefpass, der eine Transformation von R_2 = 250 Ω auf R_1 = 50 Ω gewährleisten soll. Nach Tab. 1 (3B - TP) letzte Spalte wird die Güte

$$Q = \sqrt{250/50 – 1} = 2 \quad \text{und daraus}$$

$$Xc = R_2 / Q = 250\ \Omega /2 = 125\ \Omega$$

$$X_L = R_1 * Q = 50\ \Omega * 2 = 100\ \Omega$$

Zur Überprüfung der Güte wandeln wir die Parallelschaltung aus Kapazität und Lastwiderstand R2 in die entsprechende Serienschaltung um. Es ergibt sich (siehe Abschnitt 7.1) ein Serienersatzwiderstand

$$Rs = Rp / [1 + (Rp/Xp)^2] = 250\ \Omega / [1 + (250 / 125)^2] = 50\ \Omega$$

und der Betrag der Ersatzserienkapazität

$$Xs = Rs\ Rp /Xp = 50\ \Omega * 250\ \Omega / 125\ \Omega = 100\ \Omega$$

die die vorhandene Induktivität von X_L = 100 Ω kompensiert – wie es bei Resonanz auch sein muss. In dem Ersatzserienkreis ergibt sich die Güte des Serienkreises nach (Gl 6.14) zu

$$Q = X_L / Rs = 100\ \Omega / 50\ \Omega = 2$$

und ist identisch mit den oben berechneten Wert von

$$Q = \sqrt{R2/R1 – 1} = \sqrt{250/50 – 1} = 2$$

Unter Berücksichtigung des Quellwiderstandes Ri = R1 = 50 Ω, der mit dem Ersatzwiderstand in Reihe liegt, wird die Betriebsgüte bei der Frequenz fo = 3.6 MHz

$$Qb = (2\pi\ fo\ L) / Rges = 100\ \Omega / (50 + 50) = 1.$$

Für verlustlose Anpassschaltungen ist die Betriebsgüte immer der hälftige Wert der Güte der Anpass-schaltung.

Die Güte von Schwingkreisen kann auch mittels einer Rechteckspannung bestimmt werden. Wird ein Kreis mit einer Rechteckspannung großer Periodendauer angesteuert, kann aus dem logarithmischen Dämpfungsdekrement δ = Rs / 2 Ls
die Güte nach dem Zusammenhang

$$Q = fo / B = \pi / \delta \qquad \text{(Gl 6.16)}$$

ermittelt werden.
Zur Messung des Dämpfungsverlaufes ist ein Oszillograf erforderlich mit dem die Amplituden der abklingenden Schwingung im Abstand der Schwingungsdauer (T = 1/ Resonanzfrequenz) ermittelt werden.

Die Effektivität oder der Wirkungsgrad eines Schwingkreises ist maßgeblich von der Betriebsgüte abhängig. Es gilt der Zusammenhang

$$\eta = (1 - Qb/Qo) \qquad \text{(Gl 6.17)}$$

d.h. je größer die Leerlaufgüte Qo und umso kleiner die Betriebsgüte ist, um so höher wird der Wirkungsgrad. Die Betriebsgüte ist von der Außenbeschaltung und der Leerlaufgüte des Kreises abhängig.

$$1/Qb = 1/Qo + 1/Qa$$

Eine kleine Betriebsgüte erkennt man immer daran, dass bei einer Änderung der Frequenz kaum ein Nachstimmen der Anpassschaltung erforderlich wird oder die Abstimmung breitbandig ist. Empfindliches Abstimmverhalten ist immer ein Hinweis auf hohe Verluste.

An den Punkten an denen die maximale Spannung am Resonanzkreis auf den 0.707 fachen Wert abgefallen ist, ist der Phasenwinkel zwischen Spannung und Strom φ = 45 Grad. Diese Kenntnis kann dazu benutzt werden, die Güte Q komplexer Schaltungen zu bestimmen.

Für den Phasenwinkel φ der Wirkleistung im Kreis gilt

$$\cos \varphi = R / \sqrt{(1 + Q^2)} \qquad \text{(Gl 6.18)}$$

7. Umrechnung von Parallel- in Serienschaltung und umgekehrt

Bei der Berechnung von Schaltungen ist oftmals die Umrechnung von Serien- in Parallelschaltung und umgekehrt erforderlich. Rs und Xs seien die Elemente der Serienschaltung, Rp und Xp die Elemente der Parallelschaltung.

Für die Umrechnung einer Parallelkombination in eine gleichwertige Serienkonfiguration gilt

$$Rs = Rp / \{1 + (Rp/Xp)^2 \} = Rp / (1 + Q^2) \qquad \text{(Gl 7.1)}$$

$$Xs\ Xp = Rs\ Rp \qquad \text{(Gl 7.2)}$$

und für die Umrechnung einer Parallelkombination in die gleichwertige Serienkonfiguration gilt nach nach (Gl 7.1)

$$Rp = Rs \{1 + (Xs/Rs)^2 \} = Rs (1 + Q^2) \qquad \text{(Gl 7.3)}$$

und wieder die Dualitätsbeziehung zwischen Serien- und Parallelkreis – wie bei der TP – HP Transformation nach Tab. 1

$$Xp\ Xs = Rp\ Rs.$$

Die (Gl 7.1 bis 7.3) zeigen die Dualität zwischen Serien- und Parallelkreis - ohne auf die theoretischen Zusammenhänge einzugehen. Hier sei auf die Literatur /1/ verwiesen.

Beispiel 7.1
Wir dimensionieren einen LC-Tiefpass mit einer Transformation von $R_1 = 50\ \Omega$ auf $R_2 = 250\ \Omega$. Nach Tab. 1 (3B - TP)

$$Q = \sqrt{250/50 - 1} = 2 \quad \text{und daraus}$$

$$Xc = R2 / Q = 250\ \Omega / 2 = 125\ \Omega$$

$$X_L = R1 * Q = 50\ \Omega * 2 = 100\ \Omega$$

Die Parallelschaltung der ausgangsseitigen Kapazität von Xc = 125 Ω und des reellen Lastwiderstandes von Rp = 250 Ω rechen wir in die gleichwertige Serienersatzschaltung um.

Mit (Gl 7.1) ergibt sich der Serienersatzwiderstand

$$Rs = Rp / \{1 + (Rp/Xp)^2\} = 250\ \Omega / \{1 + (250/125)^2\} = 50\ \Omega$$

und die Impedanz der Serienersatzkapazität

$$Xs = Rs\ Rp / Xp = 50\ \Omega * 250\Omega / 125\ \Omega = 100\ \Omega$$

Aus (Gl 7.1) ergibt sich aus dem Verhältnis von Rs / Rp die Güte zu

$$Rp / Rs = 250 / 50 = 1 + Q^2$$

und daraus wieder Q = 2 entsprechend der letzten Spalte nach Tab. 1

Wir rechnen rückwärts und die obigen Werte wieder in die gleichwertige Parallelschaltung um. Mit (Gl 7.2) ergibt sich

$$Rp = Rs\ Rp = Rs\ \{1 + (Xs/Rs)^2\} = 50\ \Omega\ \{1 + (100/50)^2\} = 250\ \Omega$$

und mit (Gl 7.2)

$$Xp = Rp\ Rs / Xs = 250\ \Omega * 50\ \Omega / 100\ \Omega = 125\ \Omega \quad \text{- was zu erwarten war.}$$

Umrechungen von Serie in parallel und umgekehrt lassen sich einfach durchführen, wenn man mit den Impedanzwerten (frequenzunabhängig) und nicht mit den Werten von Induktivität und Kapazität rechnet.

8 Schaltungen mit 3 Blindelementen

Anpassschaltungen mit **2** Blindelementen sind resonante Gebilde mit eindeutiger Abstimmung. Nur ein einzige Kombination von L und C erfüllt die Bedingungen der Resonanz und Transformation. Dadurch ist auch die Güte der Schaltung festgelegt und berechnet sich aus der letzten Spalten nach Tabelle 1. Die Absenkung von Oberschwingungen ist 6 dB pro Oktave oder 20 dB pro Dekade. Will man höhere Dämpfungswerte für Oberschwingungen erreichen, sind Schaltungen mit 3 oder mehr Blindelementen notwendig. An höherwertigen Filterschaltungen gibt es etwa 80 Ausführungen. Wir wollen nur einfacheren betrachten.

8.1 Pi – Tiefpassfilter ohne Verluste

Zur Verbesserung der Dämpfung von Oberschwingungen wird gerne das Collins- oder Pi-Filter mit 3 Elementen. Das typische Pi –Filter zeigt das Bild 14. Es setzt sich aus der Reihenschaltung eines CL- und einem LC-Gliedes zusammen.

Die Eingangsimpedanz ist bei tiefen Frequenzen kapazitiv, gefolgt von einer Serienresonanz und einer Parallelresonanz. Die Serienresonanz liegt also immer unterhalb der Parallelresonanz. Bei hohen Frequenzen wird die Eingangsimpedanz niederohmig und ist praktisch ein Kurzschluss.

Die Serienresonanz ist bei einer niederohmigen Lasten meist wenig ausgeprägt und manchmal überhaupt nicht zu merken. Bei hochohmigen Lasten allerdings kann diese Parallelresonanz störend wirken und die Abstimmung unübersichtlich machen. Sind induktive Lasten vorhanden wird die Gesamtanordnung zu einem Bandfilter mit weiteren Resonanzen (siehe unten).
Mit 3 Blindelementen hat das Pi-Filter 3 Freiheitsgrade. Es gibt als unendlich viele Kombinationen von L und C für die Abstimmung. Der Vorteil ist die Wählbarkeit der Güte Q_B, allerdings nur in einem gewissen Rahmen. Da mit Resonanz und Transformation nur 2 Bedingungen vor liegen, kann die Güte als Freiheitsgrad angesehen werden. Allerdings gibt es beim Pi-Filter „verbotene“ Bereiche, in denen eine Transformation nicht möglich ist (siehe Tabelle unten).
Daher hat das Pi-Filter nur *scheinbar* einen Freiheitsgrad. Unter der Nebenbedingung geringer Verluste ist die dritte „ freie “ Größe <u>nicht</u> frei wählbar. Um die Verluste gering zu halten muss die Leerlaufgüte möglichst hoch, die Betriebsgüte möglichst gering sein. Das wird durch eine kleine antennenseitige Kapazität erreicht.
Bezeichnet man den Quellwiderstand mit R1 und den Lastwiderstand mit R2, dann ergeben sich für das verlustlose Pi-Filter folgende einfache Gleichungen

$$Xc1 = R1 / Q \qquad \text{(Gl 8.1)}$$

$$Xc_2 = R2 \sqrt{(R1/R2) / (Q^2 + 1 - R1/R2)} \qquad \text{(Gl 8.2)}$$

$$X_L = [\ (Q^* R1 + R1^* R2/ Xc_2\ ) / (Q^2 + 1)\ ] \qquad \text{(Gl 8.3)}$$

Aus (Gl 8.2) ist ersichtlich, dass die Güte immer größer sein muss als

$$Q > \sqrt{(R1 / R2)} - 1 \qquad \text{(Gl 8.4)}$$

Beispiel 8.1
Eine Endstufe hat bei der Frequenz von fo = 3.6 MHz einen Innenwiderstand von R1 = 1200 Ω der mit einem Pi-Filter auf R2 = 50 Ω angepasst werden soll.

Aus (Gl 8.4) ergibt sich die Bedingung für die Betriebsgüte Q

$$Q > \sqrt{1200/50} - 1 = 4.8$$

d.h. die Güte muss größer 4.8 sein. Wir wählen eine Güte von Q = 5.

Das Verhältnis von R1 zu R2 ist 1200 / 50 = 24. Es berechnet sich nach (Gl 8.1 bis 8.3)

$$Xc1 = 1200\ \Omega / 5 = 240\ \Omega, \qquad Xc2 = 173.21\ \Omega, \qquad X_L = 244.09\ \Omega$$

und bei der Frequenz fo = 3.6 MHz die Kapazitäten und Induktivitäten

$$C1 = 184.2\ pF, \qquad C2 = 255.24\ pF \qquad \text{und} \qquad L = 10.79\ uH.$$

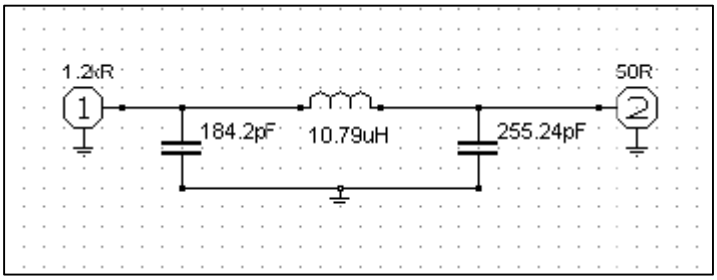

Bild 14

Die zugehörige Schaltung zeigt das Bild 14

Das Bild 15 zeigt den Betrag des Eingangsreflexionsfaktors (rot), die Übertragungsfunktion (blau) und im Smith-Chart den Verlauf der Eingangimpedanz zwischen f = 1 bis 10 MHz für das berechnete Beispiel 8.1.

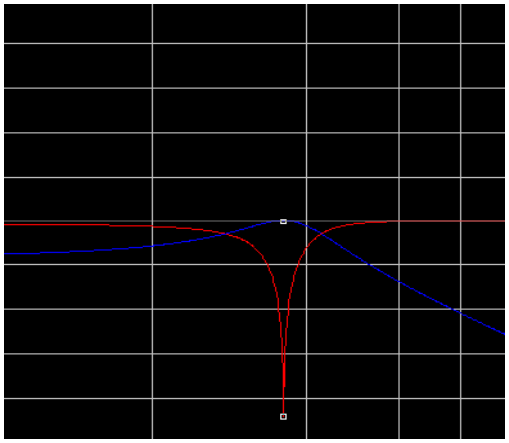

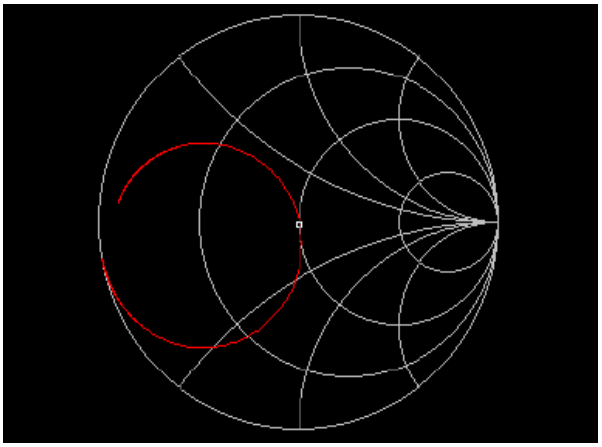

Bild 15 und 16

Für eine Transformation auf eine konstante Last von R2 = 50 Ω ist die Tabelle 9 eine erste Hilfe – man braucht nicht rechnen. Die Tabelle zeigt die maximalen und minimalen Widerstände R, die als Funktion der Güten des Pi-Filters überhaupt auf 50 Ω transformiert werden können. Will man von 50 Ω auf einen anderen Wert reellen transformieren ist Eingang und Ausgang zu tauschen. Beim Pi-Filter tauschen die Blindelemente ihren Platz.

Beispiel 8.2
Mit einer Güte von Q = 4 ist der minimale Widerstand R1,min = 25 Ω oder der maximal mögliche Widerstand R1, max = 800 Ω der auf 50 Ω transformiert kann. Darüber und darunter ist eine Transformation mit der Güte 4 nicht möglich (siehe verbotene Bereiche).

Q	R, min Ω	R, max Ω	Xc1 Ω	Xc2 Ω	X_L Ω
1		90	90	150	60
1	**1**		**1**	**5.03**	**5.47**
2		225	112.5	150	105
2	**1**		**0.5**	**3.17**	**3.56**
3		250	83.33	50	100
3	**1**		**0.33**	**2.24**	**2.53**
4		800	200	200	200
4	**25**		**6.25**	**8.7**	**14.33**
5		1200	240	173.21	244.09
5	**1**		**0.2**	**1.39**	**1.58**
6		1800	300	300	300
6	**1**		**0.17**	**1.16**	**1.32**
7		2400	342.86	244.95	345.8
7	**1**		**0.14**	**1**	**1.14**
8		2400	300	84.02	317.36
8	**1**		**0.13**	**0.88**	**1**
9		2400	266.67	59.41	288.05
9	**75**		**8.33**	**6.83**	**14.93**
10		2400	240	47.58	262.59
10	**1**		**0.1**	**0.7**	**0.8**
12		6000	500	109.54	514.44
12	**300**		**25**	**10.39**	**34.79**
14		6000	428.57	62.42	450.79
14	**300**		**21.43**	**8.86**	**29.91**
16		6000	375	46.8	398.49
16	**300**		**18.75**	**7.73**	**26.23**
18		6000	333.33	38.25	356.44
18	**300**		**16.67**	**6.86**	**23.35**
20		6000	300	32.27	322.15
20	**300**		**15**	**6.16**	**21.03**

Tab. 9: Pi - Filter mit minimalem und maximalem Widerständen als Funktion der Güte Q

8.2 Pi – Tiefpassfilter mit Verlusten

Ein reales Filter hat Verluste, vor allem durch die verwendeten Induktivitäten. Will man die Verluste gering halten, muss die Betriebgüte klein sein. Wie ist also ein z.B. ein Collins-Filter (z.B. Tankkreis) in einer Röhrenendstufe) für möglichst geringe Verluste zu dimensionieren?

Mit einigermaßen Sachverstand kann man schon alleine durch einfache Sichtung der Schaltung herausfinden, dass die ausgangsseitige Kapazität klein sein muss. Ein hoher Kapazitätswert würde den Ausgang mehr und mehr kurz schließen. Die Folge ist das ein Großteil der HF in der Anpassschaltung verbleibt und zur Erwärmung der Bauteile und manchmal zur Zerstörung führt.
Da die beiden Kapazitäten im Pi-Filter in Serie liegen und die wirksame Kapazität im kleiner ist als die kleinste Einzel-Kapazität ist es sinnlos die Ausgangskapazität durch Zuschalten von Kapazitäten zu vergrößern.

Ein Collins-Filter mit z.B. C2 = 1500 pF (Empfehlung lt. Literatur) auf der 50 Ω Seite muss also höhere Verluste haben, als ein Filter mit etwa 100 pF Ausgangskapazität. Bei 1500 pF wird ein Großteil der HF gegen Masse „abgeklatscht“. Erfüllen beide Anordnungen die Bedingung der Resonanz und Transformation, ist also das Pi-Filter mit der kleineren Ausgangskapazität die verlustärmere Lösung. Der Grenzwert für geringste Verluste ist logischerweise dann die APS mit nur 2 Elementen (siehe Abschnitt 3).

Die Werte der Tab. 10 sind die exakte Berechnung eines Collins-Filters mit Verlusten. Die Transformation erfolgt für einem Röhren-Innenwiderstand Ri = 2000 Ω auf 50 Ω. (Rechenleistung sei 1000 W, Güte Q_L = 100, Qc = 500 und Frequenz fo = 3.6 MHz)

Frequenz in MHz	C_2 pF	Ls µH	C_1 pF	Verlust in der Induktivität W	Leistung an der 50 Ω Last W	Betriebsgüte des Filters Q_B	Verlust des Collins-Filters gesamt %
3.6	100	14.49	133.7	62	926.2	6.2	7.4
3.6	200	14.48	136.1	64	923.6	6.4	7.6
3.6	300	14.30	140.0	66	920.2	6.7	8.0
3.6	400	13.98	145.3	70	916.1	7.0	8.4
3.6	500	13.55	151.9	74	911.4	7.4	8.9
3.6	600	13.06	159.5	78	906.0	7.9	9.4
3.6	700	12.52	167.9	83	900.3	8.4	10.0
3.6	800	11.97	177.1	88	894.1	8.9	10.6
3.6	900	11.42	186.9	94	887.7	9.5	11.2
3.6	1000	10.89	197.1	99	881.0	10.0	11.9
3.6	1500	8.65	252.5	129	845.7	13.1	15.4
3.6	2000	7.08	310.6	159	809.4	16.3	19.1
3.6	2500	5.98	386.4	189	773.7	19.5	22.6
3.6	3000	5.19	424.9	217	739.2	22.6	26.1
3.6	5000	3.48	630.1	320	616.2	34.2	38.4

Tab. 10

Die Tab. 10 zeigt, dass die Schaltung mit der kleineren Ausgangsgangskapazität C_2 die geringeren Verluste hat. Der Grenzwert für geringste Verluste ist dann C_2 = 0. Wir haben wieder die 2- Element Anpassschaltung vor uns – meistens die bessere Alternative mit weniger (kostspieligen) Bauteilen. Meistens werden Spulengüten von nur Q = 50 erreicht. Dann erreichen die Verluste im Pi-Filter den doppelten Wert der Spalte 5 aus Tab. 10 und die sind enorm hoch.

Ein wenig komplexer werden die Verhältnisse bei induktiven und kapazitiven Lasten am Ausgang des Pi-Filters. Hier zeigt sich schnell der Nachteil der 3-Element Anpassschaltung. Es gibt „verbotene Bereiche“ die vom Pi-Filter nicht angepasst werden können.

Um die verbotenen Bereiche zu verstehen, sei als Beispiel eine induktive Last mit $\underline{Z}$ = (50 + j 100) Ω angenommen. Bei fo = 3.6 MHz besteht diese Serienersatzschaltung aus einem ohmschen Widerstand von R = 50 Ω und einer Induktivität von L = 4.42 uH. Rechnet man diese Serienersatzschaltung in die gleichwertige Parallelersatzschaltung um, so ergeben sich die Werte Rp = 248.9 Ω parallel zu 5.53 uH bzw. der induktive Widerstand bei fo = 3.6 MHz von ωL = 125.08 Ω.

Das Pi-Filter sieht am Ausgang diese Ersatzlast, die aus der Parallelschaltung von 248.9 Ω und einem induktiven Widerstand von 125.08 Ω besteht. Zur Kompensation des induktiven Anteils ist eine Kapazität von 353.44 pF notwendig. Ist z.B. eine ausgangsseitige Kapazität im Pi-Filter von 200 pF eingestellt, ist eine negative Kapazität von 153.4 pF notwendig. Da es keine negativen Kapazitäten als Bauteil gibt, kann das Pi-Filter diese Aufgabe der Transformation nicht erfüllen. Der Grenzwert wäre eine Mindestkapazität von 353.44 pF. Dann hätten wir den Fall, das die ausgangsseitige Kapazität gleich Null ist, also wieder die 2 Element Anpassschaltung. Die Abstimmung des Pi-Filters ist in diesem Fall nicht möglich. Eine induktive Last verringert die ausgangsseitige Filter Kapazität C_2 bis auf den Wert Null.

Betrachten wir noch eine kapazitive Last mit $\underline{Z}$ = (50 – j 100) Ω. Diese Serienersatzschaltung besteht bei fo = 3.6 MHz aus einem ohmschen Widerstand von 50 Ω und mit einer Kapazität von 442.09 pF. Die gleichwertige Parallelersatzschaltung ist ein ohmscher Widerstand von Rp = 250.01 Ω mit einer Kapazität von Cp = 335.67 pF. Ist z.B. beim Pi-Filter eine ausgangsseitige Kapazität 150 pF vorhanden, ist jetzt eine Kapazität von 485.67 pF wirksam, dadurch steigen die Verluste des Pi-Filters.

Die Berechnung der Verluste bei dieser kapazitiven Last mit dem Last-Ersatzwiderstand von 250.01 Ω, einer Kapazität C_2 von 335.67 pF und den oben angegebenen Güten ist Lver = 6.9 %. Bei 1000W angenommener Eingangsleistung gehen an die Last P_L = 930.5W. In der Induktivität werden in diesem speziellen Fall nur 58 W in Wärme umgesetzt. Das ist tragbar, dennoch zu viel.

Aus den Berechnungen wird ersichtlich, dass das Pi-Filter einen relativ kleinen Bereich für die Anpassung komplexer Lasten hat. Bei kapazitiven oder induktiven Lastimpedanzen erreicht das Filter schnell seine Grenzen. Verlustarm ist das Filter immer bei reellen Lastimpedanzen und niedriger ausgangsseitiger Kapazität.

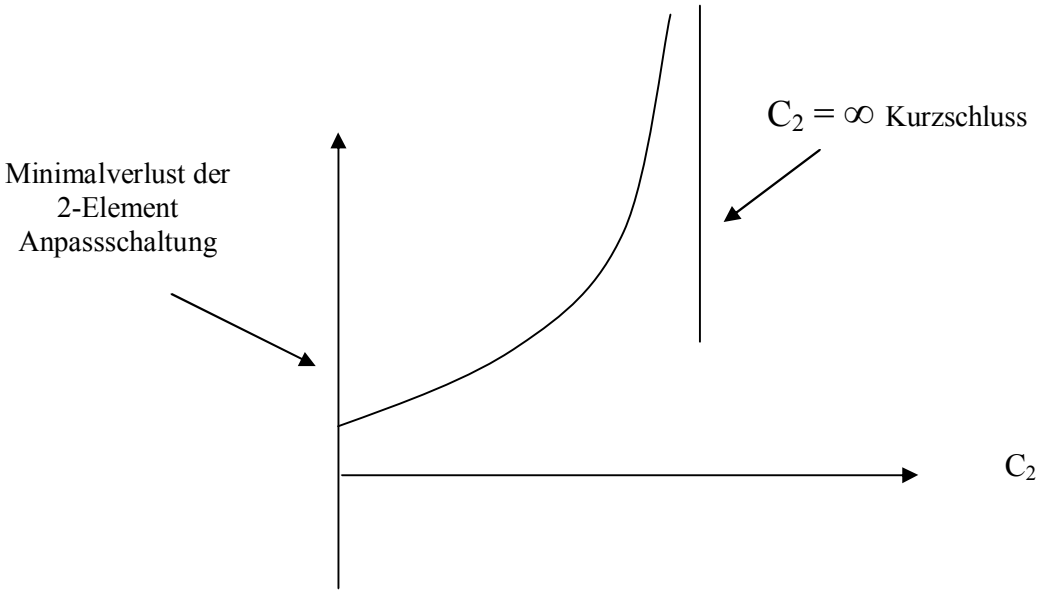

Bild 17: Verlust eines Pi-Filters als Funktion der antennenseitigen Kapazität C_2

In der folgenden Tab. 11 sind die Gesamtwerte eines Pi-Filters bei verschiedenen anodenseitigen reellen Widerständen aufgelistet, wie sie bei Röhrenendstufen auftreten. Die Besonderheit ist, das die antennenseitige Kapazität nur **C_2 = 100 pF** beträgt und konstant ist - selbst für das 160 m Band.

Frequenz MHz	C_2/pF	L uH	C_1 pF	1000 Ω	1500 Ω	2000 Ω	3000 Ω	4000 Ω	5000 Ω	Verlust in L W	Güte des Pi-Filter	Wirkungsgrad des Pi-Filters in Prozent
1.85	100	19.45	366	x						43	4.3	94.80
1.85	100	24.12	299		x					53	5.3	93.70
1.85	100	28.08	259			x				61	6.1	92.70
1.85	100	34.78	210				x			74	7.4	91.13
1.85	100	40.5	182					x		85	8.5	89.82
1.85	100	45.6	161						x	94	9.4	88.68
3.6	100	10.0	189	x						44	4.4	97.75
3.6	100	12.46	155		x					53	5.4	93.58
3.6	100	14.49	134			**x**				62	6.2	92.62
3.6	100	17.93	109				x			75	7.5	91.03
3.6	100	20.85	94					x		86	8.6	89.71

3.6	100	23.45	83						x	95	9.5	88.57
7.05	100	5.18	98	x						46	4.6	94.54
7.05	100	6.38	80		x					55	5.6	93.35
7.05	100	7.4	69			x				64	6.4	92.37
7.05	100	9.12	56				x			77	7.7	90.76
7.05	100	10.59	48					x		88	8.8	89.43
7.05	100	11.90	43						x	98	9.8	88.27
14.15	100	2.53	52	x						51	5.1	93.90
14.15	100	3.09	42		x					61	6.1	92.68
14.15	100	3.56	40			x				70	7.0	91.64
14.15	100	4.37	30				x			84	8.4	89.94
14.15	100	5.06	25.8					x		56	9.6	88.53
14.15	100	5.68	22.9						x	106	10.6	87.31
21.1	100	1.6	38.4	x						57	5.8	93.15
21.1	100	1.95	31.3		x					68	6.9	91.80
21.1	100	2.24	27.0			x				78	7.8	90.68
21.1	100	2.74	21.9				x			93	9.4	88.84
21.1	100	3.17	18.8					x		106	10.7	87.32
21.1	100	3.55	16.7						x	117	11.8	86.00
29	100	1.07	31.4	x						66	6.6	92.12
29	100	1.29	25.6		x					78	7.9	90.62
29	100	1.48	22.1			x				89	8.9	89.38
29	100	1.81	17.8				x			105	10.7	87.34
29	100	2.09	15.3					x		119	12.1	85.66
29	100	2.34	13.6						x	132	13.3	84.21

Tab. 11

Der Gesamtverlust des Filters kann aus dem Wirkungsgrad berechnet werden. Bei einer angenommenen Eingangsleistung von 1000 W und einem Wirkungsgrad von $\eta = 94$ % gehen bspw. 940 W an die Last und 60 W werden in der Anpassschaltung in Wärme umgewandelt, die es gilt zu verringern.

Ganz allgemein gilt:
Wärmeentwicklung in einer Anpassschaltung ist immer ein sicheres Zeichen für eine falsche Dimensionierung. Verlustarm und daher vorzuziehen, ist ein APN nur aus Kondensatoren – also keine Induktivität. Dazu muss aber die Lastimpedanz $\underline{Z}_2$ induktiv und der Realteil kleiner als die Quellimpedanz sein, was meist durch die Wahl der Zuleitungslänge zur Antenne erreicht werden kann (siehe weiter unten).

8.3 LCL-Tiefpass

Diese Art einer Anpassschaltung ist ein T-Netzwerk mit hoher Effektivität bei Anpassung von Transistor Endstufen auf mit Werten kleiner oder größer 50 Ω. Der Ausgangswiderstand einer Transistorstufe im C - Betrieb /2/ kann überschlägig aus der Beziehung

$$R_L = (Uce)^2 / (2 \text{ x Ausgangsleistung in Watt}).$$

berechnet werden. Die für optimale Anpassung an die Last notwendigen Innenwiderstände sind niederohmig. Für die Dimensionierung eines LCL Tiefpasses gilt unter Verwendung der Abkürzungen

$$A = R1\ (1 + Q^2) \quad \text{und} \qquad \text{(Gl 8.5)}$$

$$B^2 = (A/R2) - 1 \quad \text{für} \qquad \text{(Gl 8.6)}$$

$$X_{L1} = R1 * Q \qquad \text{(Gl 8.7)}$$

$X_{L2} = R2 * B$ (Gl 8.8)
$Xc = A / (Q + B)$ (Gl 8.9)

Beispiel 8.3

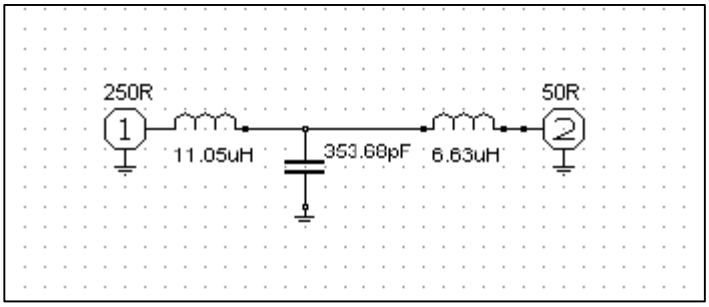

Bild 18

Einer LCL-Anpassschaltung soll den Innenwiderstand R1 = 250 Ω mit möglichst geringen Verlusten auf 50 Ω transformieren. Laut Tab. 12 kann die Güte 1 gewählt werden. Mit (Gl 8.5 bis 8.9) erhalten wir in der Reihenfolge

$A = 500\ \Omega$
$B = 3$
$X_{L1} = 250\ \Omega$
$X_{L2} = 150\ \Omega$
$Xc = 125\ \Omega$

und die zugehörige Schaltung für eine Frequenz von fo = 3.6 MHz.

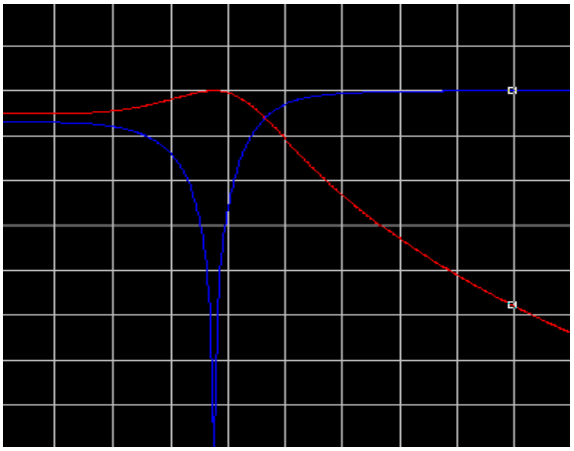

Bild 19

Soll die Transformation von 50 Ω auf 250 Ω erfolgen wird einfach Ein- und Ausgang vertauscht. Der Marker liegt bei fo = 3.6 MHz. Die Übertragungsfunktion (rot) zwischen 1 und 100 MHz und den Betrag des eingangsseitigen Reflexionsfaktors (blau) zeigt Bild 19. Den komplexen Eingangs-Reflexionsfaktors zeigt das Bild 20.

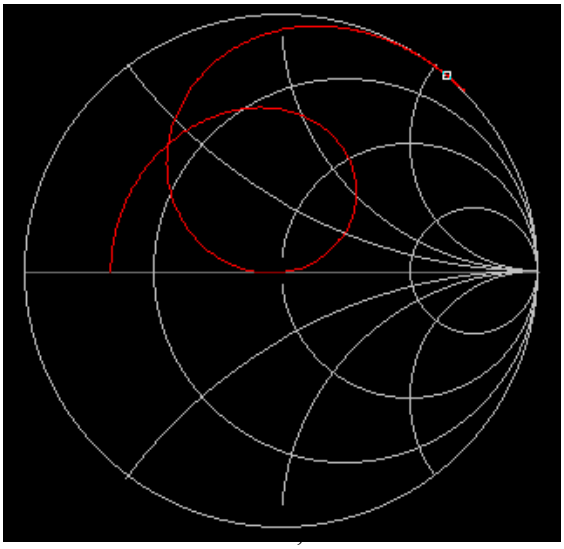

Bild 20
Bei Transformation auf R_L = 50 Ω hilft zur Orientierung die Tabelle 12. Darin sind die minimalen und maximalen Widerstände berechnet, die mit dieser T-Schaltung auf 50 Ω transformiert werden können.

Q	R,min Ω	R,max Ω	X_L1 Ω	X_L2 Ω	Xc Ω
1	**26**		26	10	43.33
1		**300**	300	165.83	139
2	**11**		22	15.81	23.75
2		**300**	600	269.26	203.11
3	**6**		18	22.36	17.41
3		**300**	900	384.06	280.87
4	**3**		12	7.07	12.31
4		**300**	1200	502.49	362.99
5	**2**		10	10	10
5		**300**	1500	622.49	446.99
6	**2**		12	34.64	11.06
6		**300**	1800	743.3	531.96
7	**2**		14	50	12.5
7		**300**	2100	864.58	617.5
8	**1**		8	27.39	7.6
8		**300**	2400	986.15	703.38
9	**1**		9	40	8.37
9		**300**	2700	1107.93	789.51
10	**1**		10	50.5	9.17
10		**300**	3000	1229.84	875.8

Tab. 12

Bei tiefen Frequenzen ist die T-Schaltung nach Bild 18 induktiv, bei hohen Frequenzen ist die Eingangsadmittanz Null. Den Impedanzverlauf im Smith-Chart zeigt das Bild 20.

8.4 Der CLC-Hochpass oder die T-Schaltung

Die Elemente der T-Schaltung können direkt aus den Werten der LCL-Tiefpasschaltung durch Impedanztransformation gewonnen werden. Der Vorteil ist man braucht nur einmal rechnen. Ebenso einfach lassen sich Bandpasse und Bandsperren aus der einfachen Tiefpassschaltung ermitteln. Dazu sind einige Schritte notwendig.

1. Alle Induktivitäten werden durch Kapazitäten ersetzt
2. Alle Kapazitäten werden durch Induktivitäten ersetzt.
3. Der numerische Wert der Reaktanz der Induktivität ist identisch dem numerischen Wert der Reaktanz der Kapazität und umgekehrt.

Beispiel 8.4

Wir nehmen das Beispiel 8.3, ein LCL-Tiefpass. Die Impedanzwerte ergaben sich zu

X_{L1} = 250 Ω
X_{L2} = 150 Ω
Xc = 125 Ω

Wir tauschen L gegen C und C gegen L und erhalten einen CLC-Hochpass. Die Reaktanzwerte sind jetzt

Xc_1 = 250 Ω (176.839 pF)
Xc_2 = 150 Ω (294.731pF)
XL = 125 Ω (5.526 uH)

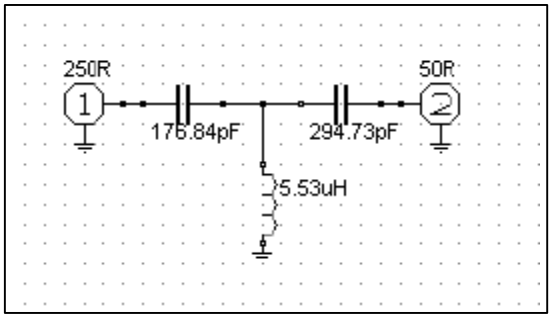

Bild 21

Die umgewandelte Schaltung zeigt das Bild 21 für die Frequenz fo = 3.6 MHz.

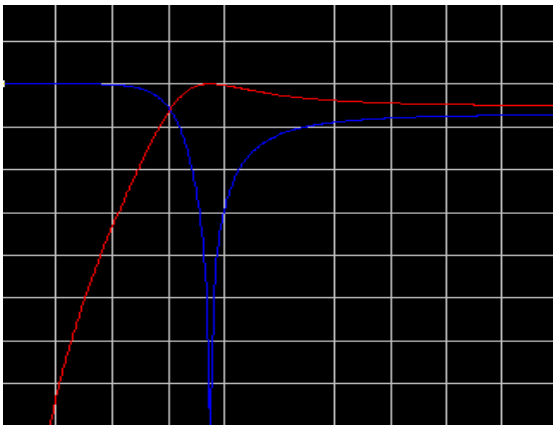

Bild 22

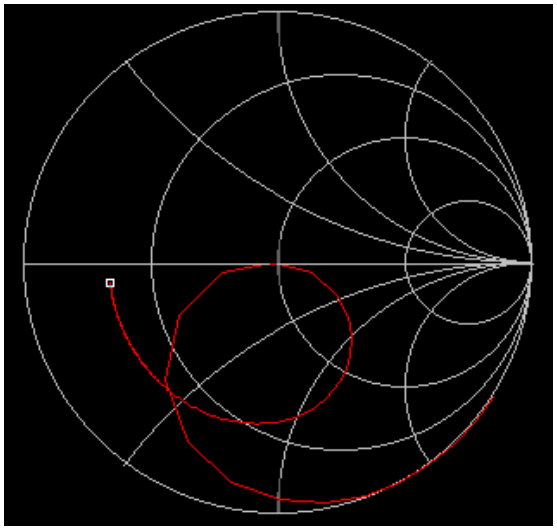

Bild 23

Die Übertragungsfunktion (rot) und den Betrag des eingangsseitigen Reflexionsfaktors (blau) zeigt das Bild 22. Der eingangsseitige Reflexionsfaktor im Smith-Chart zwischen 1 und 100 MHz ist im Bild 23 dargestellt.

Vergleicht man die Bilder 19 und 20 mit den Bildern 22

und 23 kann der duale Zusammenhang gesehen werden. Der etwas andere Verlauf in Bild 22 gegenüber dem reziproken Verlauf nach Bild 19 wird durch die logarithmische Darstellung verursacht.

Beispiel 8.5

Wir dimensionierten in Beispiel 7.1 einen LC-Tiefpass mit einer Transformation von R1 = 50 Ω auf R2 = 250 Ω. Nach Tab. 1 (3B - TP)

$Q = \sqrt{250/50 - 1} = 2$ und daraus

$Xc = R2 / Q = 250\ \Omega / 2 = 125\ \Omega$

$X_L = R1 * Q = 50\ \Omega * 2 = 100\ \Omega$

Wir vertauschen L gegen C und C gegen L. Die Werte des gleichwertigen Hochpass ergibt sich zu

$X_L = 125\ \Omega$

$Xc = 100\ \Omega$

8.5 Die T-Schaltung mit Verlusten

Ein reales Filter T-Filter hat Verluste, vor allem durch die verwendete Induktivität. Will man die Verluste gering halten, muss die Betriebgüte klein sein. Wie ist also ein z.B. ein T-Filter für geringe Verluste zu dimensionieren?
Mit einigermaßen Sachverstand kann man schon alleine durch einfache Sichtung der Schaltung herausfinden, dass die ausgangsseitige Kapazität groß sein muss. Ein kleiner Kapazitätswert würde den Ausgang mehr und mehr von der Last entkoppeln. Die Folge wäre, dass ein Großteil der HF in der Anpassschaltung verbleibt und zur Erwärmung der Bauteile und manchmal zur Zerstörung führt. Der Grenzwert für geringste Verluste ist logischerweise dann die APS mit nur 2 Elementen.

Tabelle zeigt die exakte Berechnung eines T-Filters mit Verlusten. Die Transformation erfolgt von einem Quellwiderstand Ri = 50 Ω auf einen reellen Widerstand von R = 200 Ω. (Rechenleistung von 1000 W, Güte Q_L = 50, Qc = 500)

Frequenz in MHz	Cout pF	Lp µH	C_1 pF	Verlust in der Induktivität W	Leistung an der Last W	Uc1 Vs	Uc2 Vs	Güte des Filters Q	Verlust dB	Wirkungsgrad T-Filter gesamt %
3.6	**2**	81	22	879	33.1	12737	17735	43.9	14.80	3.3
3.6	**5**	61.5	27	783	783	10435	10424	39.1	8.58	13.9
3.6	**10**	42.6	35.9	629	308	7785	7767	31.9	5.11	30.8
3.6	**50**	12.4	112	225	752	2495	2428	10.5	1.24	75.2
3.6	**100**	7.23	197	128	859	1414	1297	5.2	0.66	85.9
3.6	**200**	4.96	322	76	919	869	670	2.4	0.38	91.6
3.6	**300**	4.48	394	60	935	710	451	1.7	0.29	93.4
3.6	**400**	4.36	435	52	943	643	340	1.5	0.26	94.3
3.6	**500**	4.34	460	48	948	608	272	1.4	0.23	94.7
3.6	**1000**	4.49	502	40	956	557	137	1.3	0.22	95.6
3.6	**2000**	4.9	516	47	959	541	69	1.3	0.18	95.9
3.6	∞			Siehe LC						

Tab. 13

Tab. 13 zeugt deutlich, dass die Schaltung mit der größeren Ausgangsgangskapazität C_2 die geringeren Verluste hat. Der Grenzwert für geringste Verluste ist dann $C_2 \rightarrow \infty$. Wir haben wieder die 2- Element Anpassschaltung vor uns – meistens die bessere Alternative mit weniger kostspieligen Bauteilen. Kann die Güte auf Q = 100 gesteigert werden, halbieren sich Verluste im T-Filter. Auffällig sind in der T-Schaltung die sehr hohen HF Spannungen an den Kondensatoren.

8.6 LCC - Filter

Netzwerke, die eine Impedanz Z mit einem Realteil R < 50 Ω und eventuell einer Serienkapazität auf 50 Ω mit hohem Wirkungsgrad anpassen, sind LCC-Schaltungen. Eine niederohmige Impedanz mit einer Serienkapazität hat z. B. die verkürzte Mobilantenne. Niederohmig sind auch Transistor-Power-Leistungsstufen mit einer parallel liegenden Ausgangskapazität. Diese Parallelanordnung kann nach Abschnitt 7 immer in eine Serienkonfiguration umgerechnet werden.

Für die Dimensionierung einer LCC-Schaltung gilt unter Verwendung der Abkürzungen

$$A^2 = [\,|R1\,(1 + Q^2)\,/\,R2| - 1] \qquad \text{(Gl 8.10)}$$

$$B = R1\,(1 + Q^2) \text{ für} \qquad \text{(Gl 8.11)}$$

$$X_L = R1 * Q \qquad \text{(Gl 8.12)}$$

$$Xc2 = A * R2 \qquad \text{(Gl 8.13)}$$

$$Xc1 = B\,/\,(Q - A) \qquad \text{(Gl 8.14)}$$

Beispiel 8.4

Eine Transistorstufe hat einen Innenwiderstand von Ri = 5 Ω . Eine LCC-Anpassschaltung soll diese Impedanz auf 50 Ω transformieren. Wir wählen eine Güte von Q = 5.

A = 1.26
B = 130 Ω
X_L = 25 Ω
Xc1 = 34.759 Ω
Xc2 = 63.2 Ω

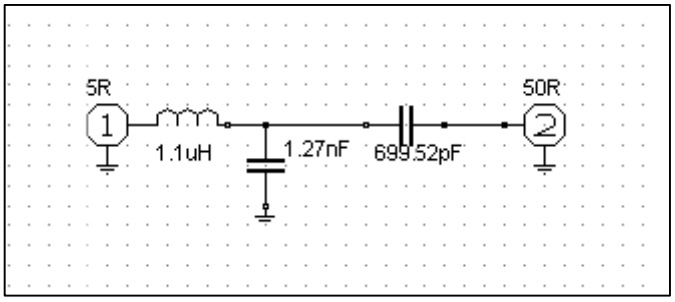

Bild 24

und die zugehörige Ersatzschaltung für die Frequenz von fo = 3.6 MHz

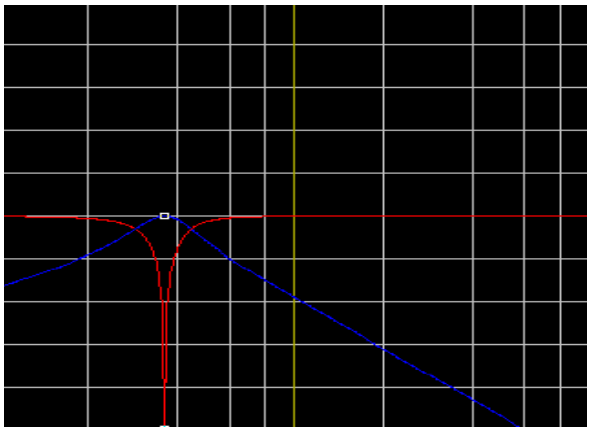

Bild 25

Die Übertragungsfunktion (blau) zeigt das Bild 25. Rot ist der Betrag es eingangsseitigen Reflexionsfaktors.

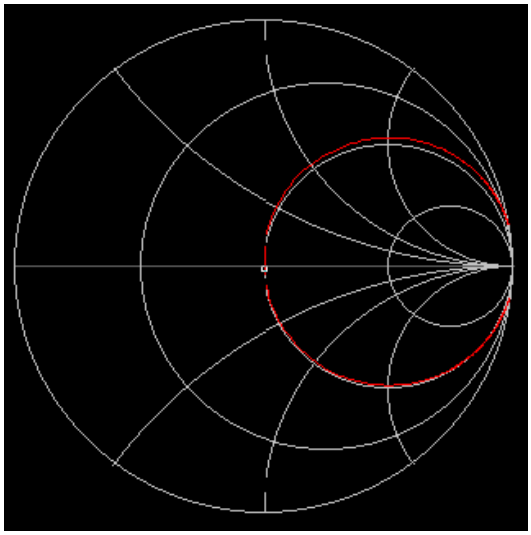

Bild 26

Die Eingangsimpedanz zwischen 1 und 100 MHz im Smith-Chart zeigt das Bild 26.

Bei Transformation auf R_L = 50 Ω hilft zur Orientierung die folgende Tabelle 13. Darin sind die minimalen und maximalen Widerstände berechnet, die mit dieser LCC-Schaltung auf 50 Ω transformiert werden können.

Q	R,min Ω	R,max Ω	X_L Ω	Xc1 Ω	Xc2 Ω
1	**26**		26	65	10
1		**48**	48	2351	48
2	**11**		22	32.7	15.8
2		**48**	96	4739	97
3	**6**		18	23.5	22.3
3		**48**	144	7119	146
4	**3**		12	13.2	7.1
4		**48**	192	9497	196
5	**2**		10	10.8	10
5		**48**	240	11874	245
6	**2**		121	13.9	34.6
6		**48**	288	14250	294

7	**2**		14	16.7	50
7		**48**	336	16626	343
8	**1**		8	8.7	27.4
8		**46**	368	9009	383
9	**1**		9	10	40
9		**44**	396	6393	422
10	**1**		10	11.2	50.5
10		**44**	440	7104	469

Tab. 13

Bei tiefen Frequenzen ist die LCC-Schaltung nach Bild 21/23 kapazitiv, bei hohen Frequenzen ist die Eingangsadmittanz Null. Den Impedanzverlauf im Smith-Chart zeigt das Bild 23.

Hat der Innenwiderstand eine Serien-Kapazität Xc gilt anstatt (Gl 8.12)

$$X_L + Xc = R1 * Q \qquad \text{(Gl 8.15)}$$

d.h. die Induktivität muss größer als die kapazitive Impedanz gewählt werden. Die Summe muss größer Null sein, damit eine Restinduktivität bleibt und die Schaltung in Resonanz bringt. Liegt dem Innenwiderstand eine Kapazität parallel, kann durch die Parallel- Serienwandlung diese Parallelkapazität immer in eine Serienkapazität umgerechnet werden. Das Berechnungsschema ist dann identisch (Gl 8.10 – 8.14).

8.7 LCLC-Schaltungen

Die Schaltung nach Bild 21 hat den Nachteil, dass bei einer Transistor-Stufe die Spannungsversorgung über eine Drossel erfolgen muss. Schaltungen die diesen Nachteil umgehen und ebenfalls eine niederohmige Quellimpedanz auf eine höhere anpassen, sind LCLC-Anordnungen. Die dem Transistor Ausgang parallel liegenden Kapazität wird durch eine dem Betrage nach gleichwertige Induktivität kompensiert.

Für die Dimensionierung einer LCLC-Schaltung gilt:

$$X_L1 = Xcout \qquad \text{(Gl 8.16)}$$

$$Xc1 = Q\ R1 \qquad \text{(Gl 8.17)}$$

$$Xc2 = R2 \sqrt{R1/(R2 - R1)} \qquad \text{(Gl 8.18)}$$

$$X_L2 = Xc1 + (R1 * R2/Xc2) \qquad \text{(Gl 8.19)}$$

Beispiel 8.5:
Eine Transistor Endstufe hat bei der Frequenz fo = 3.6 MHz einen Innenwiderstand von Ri = 5 Ω und eine Parallelkapazität von Cout = 15 pF. Nach Tab. 14 kann eine Güte von 1 gewählt werden. Damit die Bauteilwerte nicht zu groß werden, wählen wir eine Güte von Q = 3.

Wir erhalten mit (Gl 8.16 bis 8.19) der Reihe nach und für die fo = 3.6MHz

X_L1 = Xcout = 2.94 K Ω (entsprechend L1 = 130.286 uH)
Xc1 = 15 Ω (entsprechend C1 = 2.94 nF)
Xc2 = 16.67 Ω (entsprechend C2 = 2.65 nF)
X_L2 = 30 Ω (entsprechend L2 = 1.32 uH)

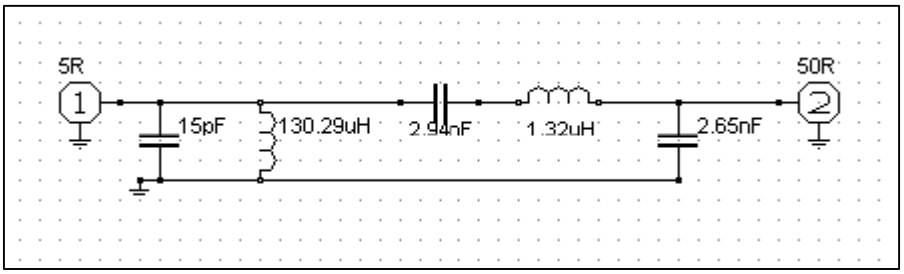

Bild 27

Die zugehörige Schaltung zeigt das Bild 27.

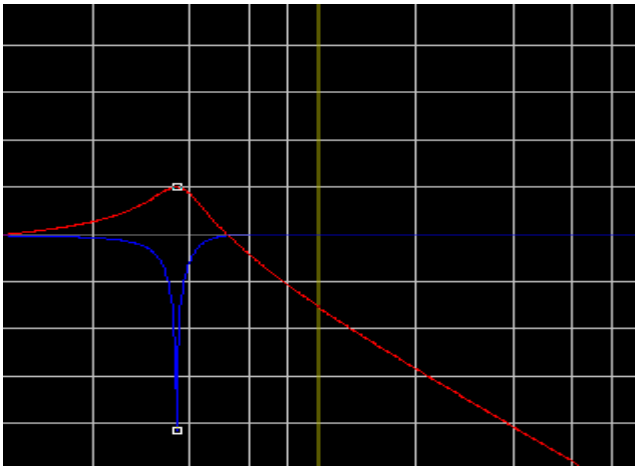

Bild 28

Die Übertragungsfunktion (rot) zeigt das Bild 28. Blau ist der Betrag es eingangsseitigen Reflexionsfaktors. Der Marker liegt bei der Resonanzfrequenz fo = 3.6 MHz.

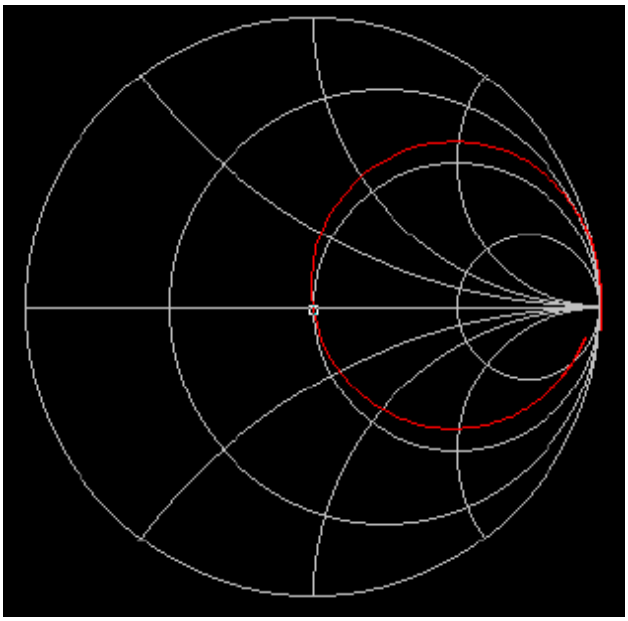

Bild 29

Die Eingangsimpedanz zwischen 1 und 100 MHz im Smith-Diagrarmm zeigt das Bild 29.

Bei Transformation auf R_L = 50 Ω hilft zur Orientierung die Tabelle 14. Darin sind die minimalen und maximalen Widerstände berechnet, die mit dieser LCLC-Schaltung auf 50 Ω transformiert werden können. Darüber und darunter ist eine Transformation auf 50 Ω nicht möglich.

Q	R,min Ω	R,max Ω	Xc1 Ω	Xc2 Ω	X_L2 Ω
1	**1**		1	7.14	8
1		**48**	48	244.95	57.8
2	**1**		2	7.14	9
2		**48**	96	244.95	105.8
3	**1**		3	7.14	10
3		**48**	144	244.95	153.8
4	**1**		4	7.14	11
4		**48**	192	244.95	201.8
5	**1**		5	7.14	12
5		**48**	240	244.95	249.8
6	**1**		6	7.14	13
6		**48**	288	244.95	297.8
7	**1**		7	7.14	14
7		**48**	336	244.95	345.8
8	**1**		8	7.14	15
8		**48**	384	244.95	393.8
9	**1**		9	7.14	16
9		**44**	396	135.4	412.25
10	**1**		10	7.14	17
10		**48**	480	244.95	489.8

Tab. 14

Bei tiefen Frequenzen ist die LCLC-Schaltung nach Bild 27 induktiv, bei hohen Frequenzen ist die Eingangimpedanz Null. Die Schaltung hat 3 Resonanzen, wobei nur die Serienresonanz durch die Niederohmigkeit der Schaltung in Erscheinung tritt. Die Abstimmung ist daher einfach. Den Impedanzverlauf im Smith-Chart zeigt das Bild 26. Die zum Innenwiderstand parallel liegende Induktivität kompensiert die Parallelkapazität der Quelle.

8.8 Butherworth-Filter

Eines der brauchbarsten Tiefpassfilter, die man ersinnen konnte, ist das Butterworth-Filter, genannt nach dem Entwickler. Dieser Typ von Filter hat die Eigenschaft einer maximal flachen Übertragungsfunktion. Der Durchlass- und Sperrbereich zeigen einen gleichmäßig glatten Verlauf. Die Dämpfung bei der Grenzfrequenz ist 3 dB. Das Filter dämpft mit n x 20 dB/Oktave, wobei n die Ordnung des Filters ist und die Anzahl der reaktiven Elemente im Filter darstellt. Die Theorie findet man unter Wikipedia und soll hier nicht wiederholt werden. Die Berechnung gestaltet sich ein wenig umfangreicher als bei den bisher gezeigten Schaltungen, daher sei eine Tabelle die einfachere Lösung. Aus der Berechnung des Tiefpasses ergibt sich durch Impedanztransformation ohne erneute Rechnung der Hochpass, der Bandpass oder die Bandsperre, wenn man als Bezugsfrequenz die Grenzfrequenz nutzt.
Diese Art von Filter eignen sich wegen der relativ großen Reaktanzwerte für Anwendungen in Vorstufen und bei festen Filtereinstellungen. Im Internet findet man zahlreiche Programme zur Berechung. Wir beschränken uns hier auf Filter gleichen Ein- und Ausgangwiderstandes, wie sie bei einem Tiefpassfilter hinter einem Sender zur Unterdrückung von Oberschwingungen genutzt werden. Damit die praktische Ausführung auch die berechneten Dämpfungswerte in Sperrbereich erreicht, sind die Serienelemente durch Kammern zu schirmen.

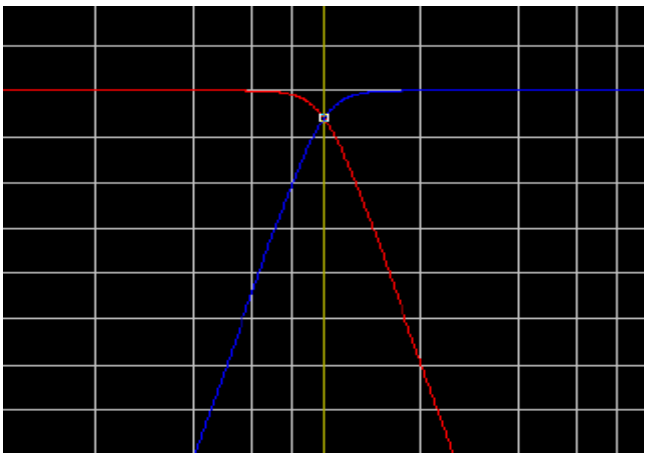

Bild 30

Den typischen Verlauf der Übertragungsfunktion (rot) zeigt Bild 30 und blau den Betrag des eingangsseitigen Reflexionsfaktors.

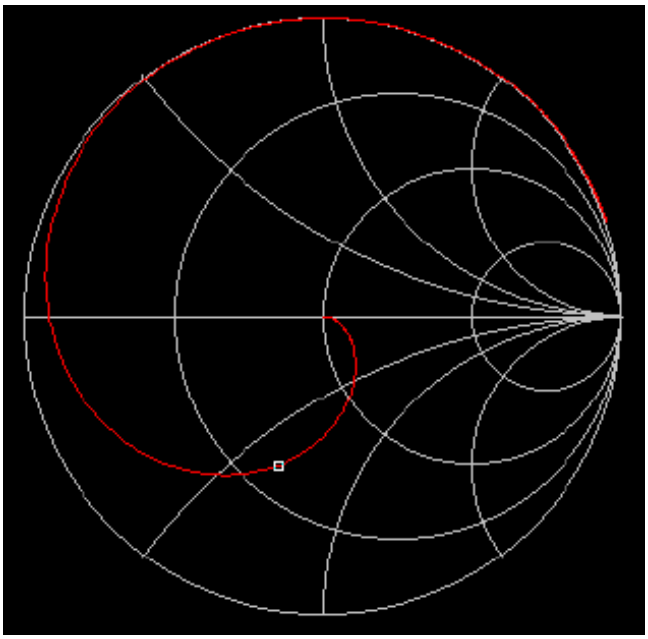

Bild 31

Bild 31 zeigt den typischen Verlauf der Eingangsimpedanz bei einem Tiefpassfilter 5. Ordnung mit einer Grenzfrequenz von fgr = 30 MHz. Der Marker liegt bei der Grenzfrequenz – hier ist S12 = S21 und die Dämpfung D = 3 dB. Wie Bild 31 zeigt ist die Eingangsimpedanz keinesfalls 50 Ω reell.

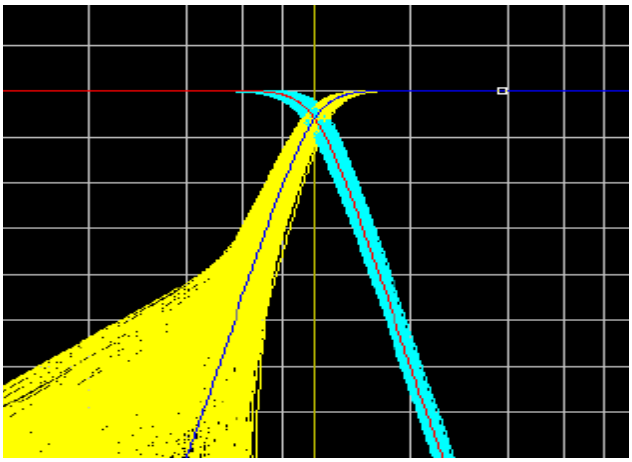

Bild 32

Das Butterworth-Filter ist unempfindlich gegen Bauteilestreuung und daher für die Praxis sehr gut geeignet. Selbst eine Bauteilestreuung mit z.B. 10 % im Worst-Case, hat wenig Einfluss auf die Ü- Funktion, aber großen Einfluss auf die Eingangsimpedanz – Bild 32.

Frequenz	Eingangsimpedanz Ω	Frequenz	Eingangsimpedanz Ω
1 MHz	50	30 MHz	10
10 MHz	50	35 MHz	2.5
15 MHz	52	40 MHz	0.7
20 MHz	60		
25 MHz	39		

Tab. 15 Eingangsimpedanz des 5-poligen Filters zwischen 1 KHz und 10 MHz.

Die Butterworth-Polynome sind im Internet erhältlich. Damit man sich die Rechenarbeit spart, sei ein Tiefpassfilter für die Grenzfrequenz fgr = 30 MHz für den Kurzwellenbereich als Tabelle gegeben.

Pole	L1	C1	L2	C2	L3	C3	L4	C4	L5
3	265 nH	212 pF	265 nH						
4	203 nH	196 pF	490 nH	81 pF					
5	164 nH	172 pF	530 nH	172 pF	164 nH				
6	137 nH	150 pF	512 nH	205 pF	375 nH	55 pF			
7	118 nH	132 pF	478 nH	212 pF	478 nH	132 pF	118 nH		
8	103 nH	118 pF	441 nH	208 pF	520 nH	176 pF	295 nH	41 pF	
9	92 nH	106 pF	406 nH	199 pF	530 nH	199 pF	406 nH	106 pF	92 nH

Tab. 16: Tiefpassfilter mit einer Grenzfrequenz fgr = 30 MHz

8.9 Tschebyshev-Filter

sind kontinuierliche Frequenzfilter, die auf einen möglichst steilen Abfall der Übertragungsfunktion nach der Grenzfrequenz ausgelegt sind. Der Durchlass- und Sperrbereich läuft nicht monoton, sondern besitzt eine festzulegende Welligkeit. Innerhalb der Ordnung des Filters ist der Abfall nach der Grenzfrequenz umso stärker, je größer die Welligkeit ist. Der Typ I hat im Durchlassbereich einen oszillierenden Verlauf, während der Typ II die Welligkeit der Übertragungsfunktion im Sperrbereich besitzt.

Die Tschebyshev-Polynome sind im Internet erhältlich. Damit man sich die Rechenarbeit spart, sei ein Tiefpassfilter für die Grenzfrequenz fgr = 30 MHz für den Kurzwellenbereich als Tabelle gegeben.

Pole	L1	C1	L2	C2	L3	C3	L4	C4	L5
3	273 nH	121 pF	273 nH						
4	294 nH	139 pF	469 nH	87 pF					
5	304 nH	145 pF	523 nH	145 pF	304 nH				
6	310 nH	149 pF	545 nH	161 pF	504 nH	91 pF			
7	313 nH	151 pF	556 nH	167 pF	556 nH	151 pF	313 nH		
8	316 nH	152 pF	562 nH	170 pF	576 nH	166 pF	515 nH	93 pF	
9	317 nH	153 pF	566 nH	172 pF	585 nH	171 pF	566 nH	153 pF	317

Tab. 17

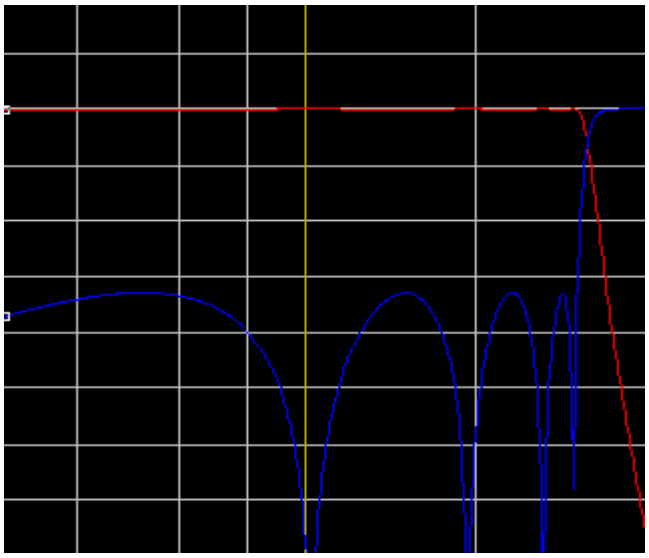

Bild 33

Bild 33 zeigt den charakteristischen Verlauf eines 9 stufigen Tschebyshev Filters mit der Grenzfrequenz fgr = 30 MHz. Rot ist die Übertragungsfunktion mit dem steilen Abfall bei 30 MHz. Blau zeigt den Betrag des eingangsseitigen Reflexionsfaktors mit der auffallenden Welligkeit im Durchlassbereich.

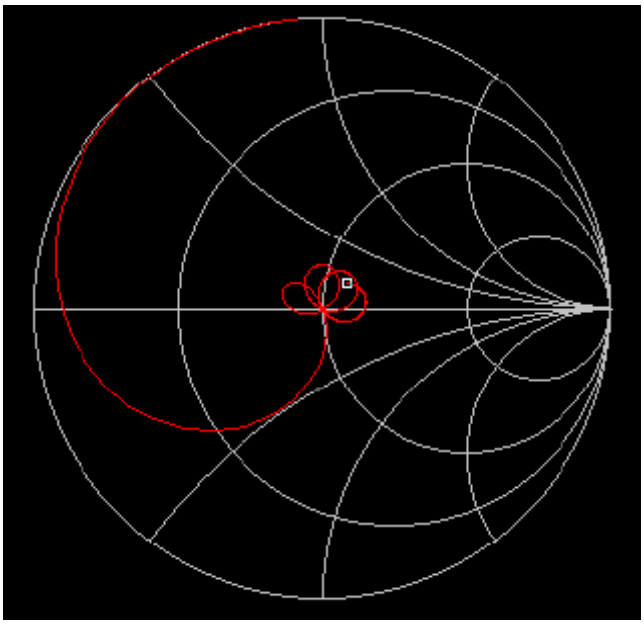

Bild 34

Bild 34 zeigt die komplexe Eingangsimpedanz des 9-stufigen Filters. Das Gewirr von Resonanzschleifen liegt bei der Grenzfrequenz fgr = 30 MHz .

9 Anpassung mit reellen Widerständen

Will man zwei Leitungen mit unterschiedlicher Systemimpedanz breitbandig verbinden, ist die Ein- und Ausgangsimpedanz ungleich. Wir benötigen dann ein Netzwerk mit R1, R2 und R3 in unsymmetrischer oder symmetrischer Form nach Bild 30.

Will man verlustarm eine Breitbandbandanpassung von einer Impedanz Z1 auf Z2 erreichen, ist die Berechnung ein wenig umfangreicher. Die Bestimmungsgleichungen ergeben sich in dem man den Eingangs- und Ausgangswiderstand getrennt berechnet.

Mit der Abkürzung

D = (Leistung *in* das Netzwerk) / (Leistung *aus* dem Netzwerk) (Gl 9.1)

wird das Minimum erreicht bei

$$D_{min} = 2Z1/Z2 - 1 + 2\sqrt{Z1/Z2(Z1/Z2 - 1)} \qquad \text{(Gl 9.2)}$$

Die Dämpfung berechnet sich aus

D = 10 log (Dmin) in dB.

9.1 Pi - Netzwerk

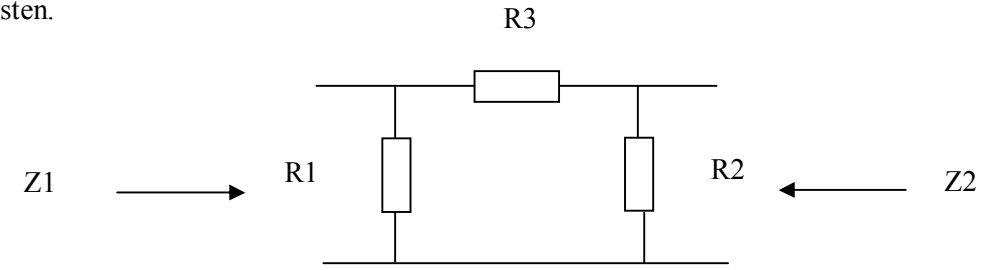

Bild 30: Unsymmetrische Pi-Anpassschaltung mit reellen Widerständen

Ein Pi-Netzwerk besteht aus den reellen Widerständen R1, R2 und R3. Dabei ist der Eingangswiderstand Z1 auf den ausgangsseitigem Widerstand Z2 anzupassen. Die Schaltung ist ein Dämpfungsglied mit realen Verlusten.

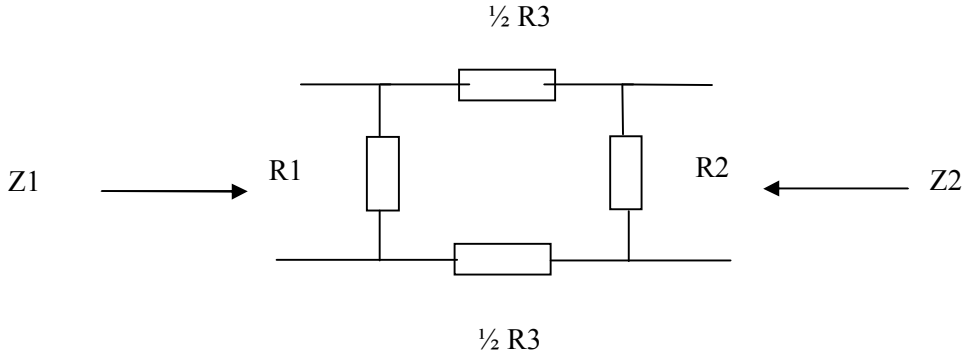

Bild 31: Symmetrische Ausführung einer Pi-Anpassschaltung mit reellen Widerständen

Manchmal ist auch die symmetrische Pi-Anordnung nach Bild 28 von Vorteil. Dann sind die Längswiderstände - da diese in Reihe liegen - nur die Hälfte des berechneten Wertes des Widerstandes R3. Die Ausführung zeigt Bild 28

Die Widerstände berechen sich mit der Abkürzung Dmin = D nach (Gl 9.2) aus folgenden Zusammenhängen und der Bedingung Z1 ≥ Z2

$$R1 = (D - 1)\, Z1 * \sqrt{Z2} \,/\, [\,(D + 1) * \sqrt{Z2} - 2\sqrt{D * Z1}\,] \qquad \text{(Gl 9.3)}$$

$$R2 = (D - 1)\, Z2 * \sqrt{Z1} \,/\, [\,(D + 1) * \sqrt{Z1} - 2\sqrt{D * Z2}\,] \qquad \text{(Gl 9.4)}$$

und der Längswiderstand wird

$$R3 = \tfrac{1}{2}\,(D - 1) * \sqrt{Z1 * Z2 / D}\,. \qquad \text{(Gl 9.5)}$$

Sind Ausgangs- und Eingangswiderstand gleich, ist Z1 = Z2 und es gilt die Vereinfachung

$$R1 = R2 = Z1 * [(\sqrt{D}) + 1] \,/\, [(\sqrt{D}) - 1] \qquad \text{(Gl 9.6)}$$

Wird eine Transformation von niederohmig auf hochohmig gewünscht, wird Eingang und Ausgang vertauscht, die Berechnung bleibt gleich.

9.2 T - Netzwerk

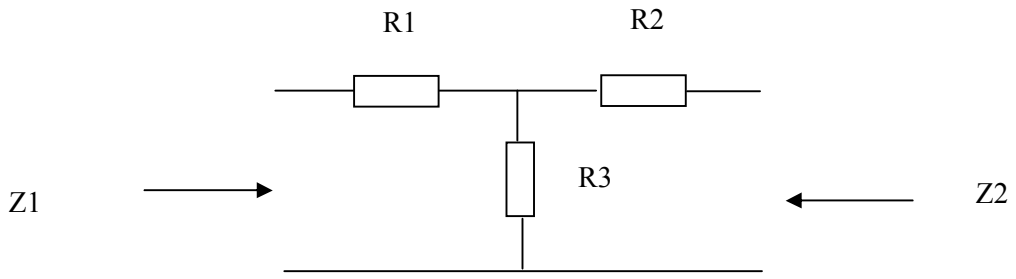

Bild 32

Manchmal ist ein T-Netzwerk besser, weil 2 Widerstände zwischen Eingang und Ausgang geschaltet sind.

Die Widerstände berechen sich mit der Abkürzung Dmin = D nach (Gl 9.2) aus folgenden Zusammenhängen und der Bedingung Z1 ≥ Z2

$$R1 = Z1(\,D + 1\,) - 2\sqrt{D * Z1 * Z2} \;/\; (\,D - 1) \qquad \text{(Gl 9.7)}$$

$$R2 = Z2(\,D + 1\,) - 2\sqrt{D * Z1 * Z2} \;/\; (\,D - 1) \qquad \text{(Gl 9.8)}$$

$$R3 = 2\sqrt{D * Z1 * Z2} \;/\; (\,D - 1\,) \qquad \text{(Gl 9.9)}$$

Sind Ausgangs- und Eingangswiderstand gleich, ist Z1 = Z2 und es gilt die Vereinfachung

$$R1 = R2 = Z1 * (\sqrt{D} + 1) \,/\, (\sqrt{D} - 1) \qquad \text{(Gl 9.10)}$$

$$R3 = 2\, Z1 * \sqrt{D} \,/\, (\,D - 1\,) \qquad \text{(Gl 9.11)}$$

Beispiel 9.1

Eine Gitter-Basis-Endstufe hat einen 100 Ω Eingang, der ungefähr aus der Steilheit der Röhre berechnet werden kann. Die Stufe soll breitbandig an ein Koaxkabel von Zo = 50 Ω angepasst werden. Da von der Steuerstufe ausreichend Leistung zur Verfügung steht, ist die Dämpfung des Netzwerkes von untergeordneter Bedeutung.

Wir wählen ein T – Netzwerk und berechnen das Verhältnis von Z1/Z2 zu 100 / 50 = 2. Aus (Gl 9.1) wird

$D = 3 + 2\sqrt{2} = 5.8284$ und die Dämpfung des Netzwerkes in dB

$D = 10 \log (5.8284) = 7.65$ dB.

Die Widerstände berechnen sich aus (Gl 8.6 – 8.8) zu

R1 = 70.7 Ω und R2 = 0 Ω und R3 = 70.7 Ω.

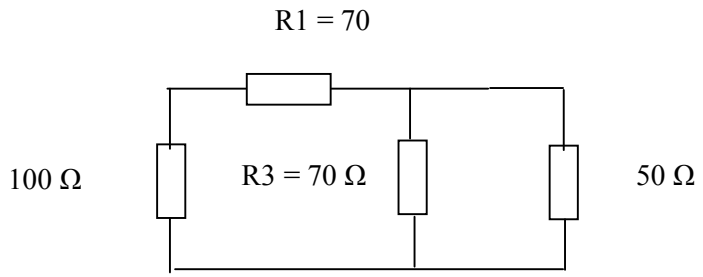

Bild 33

Durch einfache Rechnung kann die Richtigkeit der Werte überprüft werden. (Werte gerundet)

Der Eingang der Endstufe ist die 100 Ω Seite. Von der 50 Ω Seite gesehen ist mit den gewählten Werten (gerundet)

$Re = 170 * 70 / (170 + 70) = 49.58\ \Omega$.

Der Betrag des Eingangsreflexionsfaktors ist bei einer Quellimpedanz von Ri = 50 Ω

$| \underline{r} | = (49.58 – 50) / (49.58 + 50) = 0.0042$

und der Transmission-Loss angenähert Null.

Beispiel 9.2

Wir benötigen ein Dämpfungsglied mit 20 dB Dämpfung zwischen einer 600 Ω und einer 100 Ω Leitung. und entscheiden uns für ein Pi-Glied. Das Verhältnis von wird Z1/Z2 = 600 / 100 = 6. D muss gleich oder größer als Dmin nach (Gl 8.2) sein. Dmin berechnet nach (Gl 8.2) sich zu 21.95. Da D = 100 ist – entsprechend 20 dB – ist die Bedingung erfüllt.

Wir berechnen mit (Gl 8.3 – 8.5) R1 = 114 Ω R2 = 106 Ω und R3 = 1212 Ω,

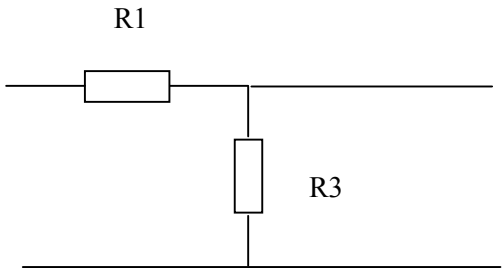

Bild 34

Tabelle 15 zeigt die Werte der Ohmschen Widerstande für eine breitbandige Transformation auf 50 Ω. Dabei ist R1 der Längs- und R3 der Querwiderstand. Für Werte Rin < 50 Ω vertauscht sich Ein- und Ausgang, alle Werte in Ω.

Rin	R1	R3	Rin	R1	R3
10	44.7	11.1	**250**	173	57.57
20	38.7	25.8	**300**	233.6	55.9
30	31.6	47.3	**350**	273.8	54.7
40	22.3	89.4	**400**	324	54
60	24.4	122.4	**500**	374.1	53.4
70	37.4	93.5	**600**	474.3	52.7
80	34.4	93.5	**700**	574.4	52.2
90	48.9	81.6	**800**	674.5	51.88
100	60	75	**900**	874.6	51.4
150	70.7	70.7	**1000**	974.6	51.3
200	122.4	61.3	**1100**		

Tab. 15

9.3 Breitbandkompensation bei kapazitiver Serien-Eingangsimpedanz

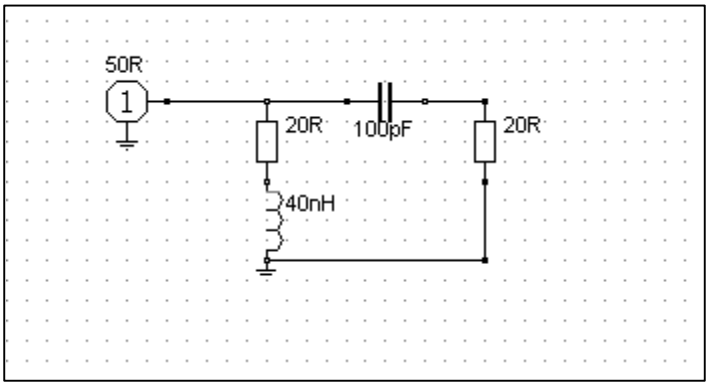

Bild 34

Breitbandkompensation einer Leistungsendstufe mit kapazitiver Eingangsimpedanz

MosFet-Leistungs-Endstufen haben eine Eingangsimpedanz bestehend aus einer Serien-Kapazität gefolgt von einem reellen Eingangswiderstand. Soll eine möglichst breitbandige Anpassung gewährleistet werden, sind Amplituden-Equalizer gefragt. Davon gibt es 7 verschiedene Ausführungen. Hier sei auf die Literatur verwiesen. Wir wollen als Beispiel nur die einfachste Breitbandkompensation für eine kapazitive Last berechnen.

Bezeichnen wir den Serienwiderstand der Induktivität als R1, den der Serienkapazität als R2, dann gilt für die oben gezeigte Schaltung die Eingangsimpedanz

$$\underline{Z}e = [\, R1*R2 + L/C + j\,\omega\, L\, R2\, (\, 1 - R1/R2 * 1/\omega^2\, LC)] \,/\, [R1+R2 + j\,\omega\, L\, (1 - 1/\omega^2\, LC)] \qquad \text{(Gl 9.12)}$$

Da bei vollständiger Kompensation die Imaginärteile im Zähler und Nenner verschwinden müssen, folgt daraus das

$$R1 = R2 \text{ sein muss. } (1 - R1/R2 * 1/\omega^2\, LC) = (1 - 1/\omega^2\, LC). \qquad \text{(Gl 9.13)}$$

Bezeichnen wir diesen Widerstand mit Re als Realteil der kapazitiven Eingangsimpedanz des Leistungs-Mosfet so gilt Re = R1 = R2. Die Eingangsimpedanz soll über den gesamten Frequenzbereich reell und gleich diesem Eingangswiderstand Re sein. Aus (Gl 8.12) berechnet sich bei Resonanz

$$\underline{Z}e = Re = (\, Re^2 + L/C\,) \,/\, 2\, Re \qquad \text{(Gl 9.14)}$$

und daraus die Bedingung für vollständige Kompensation

$$L = Re^2 * C. \qquad \text{(Gl 9.15)}$$

eine beglückend einfache Beziehung.

Aus (Gl 8.14) wird mit dem Ergebnis von (Gl 8.15)

$$\underline{Z}e = Re \quad \text{unabhängig von der Frequenz} \qquad \text{(Gl 9.16)}$$

Wir haben theoretisch also über einen Frequenzbereich von 0 bis ∞ den konstanten Eingangswiderstand Re, wenn da nicht die parasitären Kapazitäten und Induktivitäten wären. Der für uns Amateure wichtige Bereich von 160 m bis 70 cm ist allemal mit dieser Breitbandanpassung zu bewerkstelligen – allerdings mit Verlusten. Den konstanten Verlauf des Eingangsreflexionsfaktors zeigt Bild 35.

Die Übertragungsfunktion kann jetzt leicht übersehen werden. Während der Strom bei steigender Frequenz durch den kapazitiven Zweig zunimmt, nimmt in gleichem Masse der Strom in dem induktiven Zweig ab. Die Summe beider Ströme ist eine konstante und reell.

Beispiel 9.3

Ein Silicon RF-Power-Mosfet habe eine Eingangsserienkapazität von Ce = 100 pF gefolgt von einem Serienwiderstand von Re = 20 Ω. Als verfügbare Leistung stehen P = 50 Watt an 50 Ω zur Verfügung. Die Kompensations-Induktivität berechnet sich nach (Gl 8.15) zu

$$L = 400\ \Omega^2 * 100\ pF = 40\ nH$$

und der Kompensationswiderstand wird Re = R1 = 20 Ω. Die Schaltung zeigt das Bild 34.
Da die Spule einen Verlustwiderstand Rv hat, ist der Kompensationswiderstand um diesen Betrag zu kürzen.

Die Resonanzfrequenz (Übergabefrequenz) erhält man aus der bekannten Beziehung $(1 - 1/\omega^2 LC) = 0$ zu

$$fo = 79.577\ MHz.$$

Daraus berechnet sich der induktive Widerstand

$$X_L = \omega L = 2\pi * 79.577\ MHz * 40\ nH = 20\ \Omega$$

und der kapazitive

$$Xc = 1/\omega C = 1 / (2\pi * 79.577\ MHz * 100\ pF) = 20\ \Omega.$$

Der Betrag der Blindelemente ist bei der Übergabefrequenz gleich dem Realteil des Verlustwiderstandes und damit Re = R1 = R2 – eine einfache Beziehung.

Der über den gesamten Frequenzbereich konstante Reflexionsfaktor berechnet sich mit Re = 20 Ω zu

$$\underline{r} = (20 - 50) / (20 + 50) = 3/7 = -0.428 \quad \text{bzw.} \quad |r^2| = 0.183.$$

Daraus der Transmission Loss

$$T_L = -10 \log (1 - |r^2|) = -10 \log 0.816 = 0.88\ dB$$

sowie der Return-Loss

$$R_L = -20 \log 0.428 = 7.37\ dB.$$

Diese Kompensationsschaltung hat den Nachteil, dass bei tiefen Frequenzen die gesamte Leistung in den Kompensationswiderstand geht und nur bei hohen Frequenzen in den Realteil der Eingangsimpedanz. Es ist also die Übertragungsfunktion von Interesse.

Die Übertragungs-Leistungsverstärkung berechnet sich mit $\underline{U}_2$ als Spannung am Eingangswiderstand Re des kapazitiven Zweiges und Io als Eingangsstrom zu

$$Lü = 4\ Gi\ \ GL * |\underline{U}_2|^2 / \ |\underline{I}o|^2 \text{ und nach einiger Rechnung} \qquad (Gl\ 9.17)$$

$$Lü = 4\ Ri * Re^3 / (Re + Ri)^2 * 1 / ((Re^2 + (1/\omega\ C)^2) \qquad (Gl\ 9.18)$$

Für diese Art der Breitband-Kompensation ist ein reeller Widerstand (mit Verlusten) R_1 = 20 Ω notwendig,

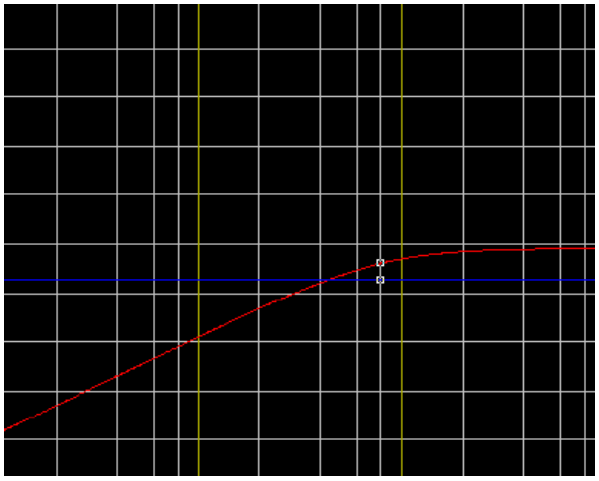

Bild 35

Den Frequenzgang für das Beispiel 8.3 im Bereich von 100 KHz bis 1 GHz zeigt das Bild 35. In Rot die Übertragungsfunktion, blau der konstante Eingangs-Reflexionsfaktor | $\underline{r}$ | - wie gewünscht. Der Marker liegt bei der Resonanzfrequenz.

Die an die parallelen Zweige gelieferte Leistung berechnen wir sofort mit dem Reflexionsfaktor r = 3/7 und der verfügbaren Leistung von Pv = 50 W zu.

$$P_L = Pv * (1 - \underline{r}^2) = 50\ (1 - 9/49) = 50\ W * 40 / 49 = 40.81\ W.$$

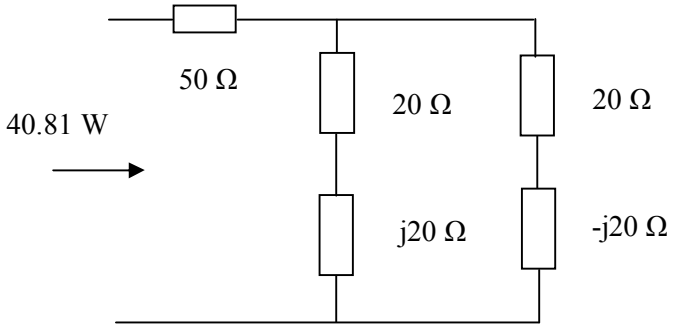

Bild 36

Ersatzschaltung der Breibandkompensation für den Eingang eines Leistungs-Mosfet bei Resonanz

Bei Resonanz sind die Beträge der Blindelemente gleich dem Realteil der Eingangsimpedanz. Die Ersatz-Schaltung zeigt das folgende Bild.

Die Urspannung berechnet sich in bekannter Weise aus der verfügbaren Leistung von Pv = 50 W an 50 Ω zu Uo = 100 V. Die im Bild gezeigte Parallelschaltung der beiden Impedanzen hat bei der Resonanzfrequenz einen Gesamtwiderstand von

$$Zges = (20 + j\,20) * (20 - j\,20) / (20 + j\,20 + 20 - j\,20)\ \Omega = 800\ \Omega / 40 = 20\ \Omega \text{ reell}$$

Die oben berechnete Leistung von P_L = 40.81 W teilt sich dann je zur Hälfte auf die beiden Zweige auf und wird

$$Pr_{1,2} = 40.81\ W/2 = 20.4\ W.$$

Die an der Parallelschaltung liegende Spannung berechnet sich aus der Spannungsteilerregel zu

$$U = Uo * Re / (Re + Ri) = 100\ V * 20 / (20 + 50) = 28.57\ V = \text{konstant}$$

und der Betrag des Gesamtstromes in die beiden parallelen Zweige wird

$$|\underline{I}_{ges}| = 28.57 / 20\ \Omega = 1.428\ A.$$

Der Strom durch die Kompensationsimpedanz berechnet sich daraus zu

$$I_1 = \underline{U} / (R_1 + j\,X_L) = 28.57\ V / (20 + j\,20\ \Omega) = 1.010\ A\ e^{-j\,45grad}$$

$$\underline{I}_2 = \underline{U} / (R_2 - j\,Xc) = 28.57\ V / (20 - j\,20\ \Omega) = 1.010\ A\ e^{j\,45grad}$$

Den Summenstrom erhält man auch durch vektorielle Addition von $\underline{I}_1$ und $\underline{I}_2$ zu

$$|\underline{I}_{ges}| = 1.010\ A\ (2 * \cos 45^o) = 1.010\ A * \sqrt{2} = 1.428\ A \text{ – wie oben.}$$

Probe. Leistung pro Zweig ist $P = (1.010A)^2 * 20\ \Omega = 20.4$ W und Gesamtleistung wieder $Pr_{1,2}$ = 40.81 W – wie oben schon berechnet.

Das Verhältnis der Leistung am Eingangwiderstand Re des Transistors zur verfügbaren Leistung der Quelle bei der Übernahmefrequenz ist

$$P_{21}/ Pv = 20.4\ W / 50\ W = 0.408 \text{ und der}$$

$$Loss = 10 \log 0.408 = -3.89\ dB.$$

Bei der Grenzfrequenz ist die Dämpfung d = 3.89 dB und wird mit höher werdender Frequenz immer geringer.
Den Dämpfungswert d = 1 / Lü für eine beliebige Frequenz kann mittels (Gl).18) berechnet werden.
Bei $\omega \rightarrow \infty$ wird

$$Lü = 4\ Ri\ Re/ (Re + Ri)^2 = 4 * 50 * 20 / (50 + 20)^2 = 0.816 \text{ oder } Lü = -0.88\ dB$$

und bei $\omega \rightarrow 0$ wird die Dämpfung unendlich, bei einer Frequenz von f = 1.9 MHz ist die Dämpfung d = 33.31 dB.

Da genügend Leistung seitens der Treiberstufe zur Verfügung steht, ist dieser Dämpfungswert von untergeordneter Bedeutung.

10. Dämpfungsglieder

10.1 Verbesserung des Stehwellenverhältnisse durch ein Dämpfungsglied

Manchmal ist es notwendig das VSWR eines Generators bei Fehlanpassung der Last zu verbessern. Das kann erreicht werden durch ein zwischen Generator und Last geschaltetes Dämpfungsgliede. Diese Methode ist natürlich mit einem entsprechenden Leistungsverlust verbunden. So ist ein Messsender mit einem 10 dB Dämpfungsglied am Ausgang nahezu unempfindlich gegen Impedanzschwankungen des Messobjektes.
Außerdem schützt ein Dämpfungsglied den Spektrum - Analyser oder den Messsender vor rücklaufenden Leistungen, die den empfindlichen Ausgang/Eingang dieser Messgeräte zerstören können.
Mit a als Leistungsdämpfungsfaktor wird der Betrag des Reflexionsfaktors r durch das Dämpfungsglied auf

$$r` = r / a$$

verbessert.

Beispiel 10.1
Ein 10 dB - 50 Ω-Dämpfungsglied wieder hinter einem 50 Ω-Messsender betrieben. Die Last hinter dem Dämpfungsglied sei $\underline{Z}_L = (50 + j\,50)\ \Omega$.
Es berechnet sich der Reflexionsfaktor ohne Dämpfungsglied zu

$$\underline{r} = 0.2 + j\,0.4 = 0.2\ e^{j\,63.43\ \text{grad}}$$

und der Betrag

$$r = 0.447 \qquad \text{bzw. das Stehwellenverhältnis } S = 2.61$$

Von der verfügbaren Leistung des Messsenders gehen

$$P_L = Pv\ (1 - 0.2) = 0.8\ \ Pv \text{ d.h. } 80\ \%\ \text{ an die Last über.}$$

Der Transferwirkungsgrad ist 80 %.

Mit dem Dämpfungsglied verbessert sich der Reflexionsfaktor auf

$$r` = r / 10 = 0.447 / 10 = 0.0047 \text{ bzw. ein } S = 1.009.$$

Von der verfügbaren Leistung des Messsenders geht jetzt die Leistung

$$P_L = Pv\ (1 - r^2) = Pv\ (1 - 0.00002209) = 0.9999\ Pv \text{ entsprechend } 99.9\ \%$$

an die Last und das Dämpfungsglied über. Der Transferwirkungsgrad wird verbessert auf $\eta_T = 99.9\ \%$.

Der geeichte Leistungsteiler am Messsender ist in diesem Fall um den Faktor 10 zu korrigieren. Ein Spektrum-Analyser zeigt den Wert auf dem Schirm um 10 dB falsch an. Dafür kann der eingangsseitige Leistungsteiler ohne Gefahr in die Null - dB Stellung geschaltet werden. Entsprechendes gilt für Dämpfungsglieder von 20 und mehr dB. Mit einem Dämpfungsglied von nur 10 dB kann der Messsender geschützt und der Messsender-Ausgang von Impedanzschwankungen nahezu unabhängig gemacht werden.

10.2 Dämpfungsglieder als Leistungsteiler

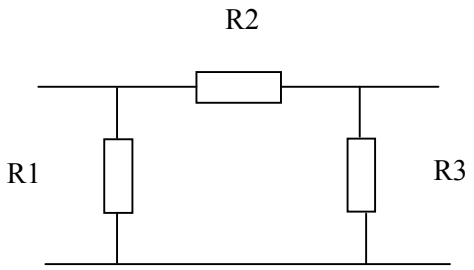

Bild 37

Manchmal muss auch bewusst eine Dämpfung in ein Kabel eingebaut werden. Man will den Eingangspegel reduzieren. Viele Endstufen arbeiten mit 10/100 mW an 50 Ω als normierte Eingangsleistung. Die steuernden Sender lassen sich aber nicht auf diese kleine Leistung einstellen. Das Dämpfungsglied hat dann die Aufgabe, die Leistung um einen bestimmten Faktor bzw. x dB Wert abzusenken. Der Eingangs- und der Ausgangswiderstand sind gleich. Das Dämpfungsglied in Pi-Form zeigt Bild 37.

Sind Eingangs- und Ausgangsimpedanz gleich, wird R1 = R 3 und die Rechnung vereinfacht sich.
Der numerische Wert für R1 ergibt sich aus der Beziehung

$$R1 = Z\,(D + 1) / (D - 1), \qquad \text{(Gl 10.1)}$$

wobei D die gewünschte Spannungsdämpfung (das Verhältnis von Eingangs- zu Ausgangsspannung) ist.

$$D = U_2 / U_1 = \sqrt{P_2 / P_1}.$$

Ist das Leistungsverhältnis vorgegeben, berechnet sich D aus der Wurzel des Leistungsverhältnisses P1/P2.

Der numerische Wert für den querliegenden Widerstand R2 berechnet sich beim Pi-Dämpfungsglied zu

$$R2 = Z\,(D^2 - 1)\;\; 2\,D. \qquad \text{(Gl 10.2)}$$

Beispiel 10.1
Auf einem Koaxkabel mit dem Wellenwiderstand Z = 50 Ω soll der Leistungspegel um d = 10 dB gedämpft werden. Der lineare Wert errechnet sich zu

$$D` = 10^{d/10} = 10^{10/10} = 10.$$

Das Spannungsverhältnis D ist

$$D = \sqrt{10} = 3.162.$$

Daraus berechnen sich mit Z = 50 Ω die Werte mit (Gl 26.1 und 26.2) für R1 und R2 zu

$$R1 = 50\,\Omega\;\; * (3.162 + 1)\;\; (3.162 - 1) = 96.259\,\Omega$$

und $$R2 = 50\,\Omega\;\; (3.162^2 - 1)\;\; 2 * 3.162 = 71.15\,\Omega.$$

Koaxkabel haben einen Realteil des Wellenwiderstandes von Ro = 50 Ω bis 100 Ω, Doppelleitungen in CAT-Anlagen werden mit Ro = 100 Ω betrieben.

Damit man nicht lange rechnen muss, zeigt die Tabelle 15 die Widerstände R1 und R2 für Systemimpedanzen von 50, 75 und 100 Ω.

Dämpfungswert dB	Spannungs-Verhältnis D	R1/50 Ω	R2/50 Ω	R1/75 Ω	R2/75 Ω	R1/100 Ω	R2/100 Ω
1	1.122	869	5.76	1.5k	8.6	1.7k	11.5
2	1.258	436	11.6	654	17.4	872	23.2
3	1.412	292	17.6	438	26.4	584	35.2
4	1.584	220	23.8	331	35.7	441	47.7
5	1.778	179	30.3	267	45.5	356	60.7
6	1.995	150	37.3	225	56	300	74.7
10	3.162	96.2	71.1	144	106	192	142
20	10.0	61	247	91.6	371	122	495
30	31.622	53.2	789	79.8	1.16	106	1.58k

Tab. 15: Widerstände R1 und R2 eines Pi-Dämpfungsgliedes im 50-, 75- und 100-Ω-System

Sind Aus- und Eingangsimpedanz identisch, können Dämpfungsglieder in Reihe geschaltet werden und die Dämpfungswerte in dB einfach addiert werden.

Beispiel 10.2

Benötigt wird eine Gesamtdämpfung von 13 dB. Wir schalten Dämpfungsglieder von 10 dB und 3 dB hintereinander. Das Verhältnis von Eingangs- zu Ausgangspannung ist dann U1/U2 = 4.46. Man kann auch mit obigen Formeln den Wert für R1 und R2 bei entsprechender Kabelimpedanz und dem geforderten Dämpfungswert d = 13 dB ausrechnen.

Bei höheren Dämpfungswerten ist die Reihenschaltung sogar die bessere Lösung, da die kapazitive Entkopplung zwischen Ein- und Ausgang verbessert wird. Bei hohen Dämpfungen sind zwischen Ein- und Ausgang metallische, mit Masse verbundene Schirmungen vorzusehen.

Die Widerstände R1 und R2 müssen die zu „vernichtende“ Leistung aufnehmen können. Die Berechnung der Leistungsbelastung für R1 und R2 gestaltet sich sehr einfach, weil am Ein- und Ausgang Anpassung mir r = 0 vorhanden ist.

Die verfügbare Leistung der Quelle geht nur in die Anpassschaltung (Last), wenn Eingangsimpedanz und Systemimpedanz identisch sind. Es gilt wieder

$$Pin = Pv\,(1 - |r|^2) \qquad \text{(Gl 10.3)}$$

und da die Systemimpedanz bekannt ist, kann daraus die Eingangsspannung berechnet werden. Die Ausgangsspannung ergibt sich in gleicher Weise aus der geforderten Dämpfung und der ausgangsseitigen Lastimpedanz, die gleich der Systemimpedanz ist.

Beispiel 10.3

Ein Transceiver hat an R = 50 Ω eine Leistung von Pv = 100 Watt. Die nachfolgende Endstufe aus einer kommerziellen Fertigung benötigt zur Vollaussteuerung nur Pin = 100 mW.

Daraus berechnet sich die geforderte Absenkung der Leistung um den Faktor d = 100 W/100 mW = 1000 oder auch d = 30 dB. Die Eingangsimpedanz ist Ro = 50 Ω.

Da die Eingangsspannung - beim Pi-Dämpfungsglied - parallel zu R1 liegt, berechnet sich diese aus der Beziehung $Pin = U_1^2/50\ \Omega$ zu

$$U_1 = \sqrt{100\ W * 50\ \Omega} = 70.7\ Veff.$$

Aus Tab. 15 kann für d = 30 dB der Widerstandswert R1 = 53.2 Ω abgelesen werden. Daraus berechnet sich

die Leistungsbelastung für R1 aus $P = U_1^2 / 53.2\ \Omega$ mit $U_1 = 70.7$ V zu

$$P_{R11} = 93.98 \text{ W}.$$

Am Ausgang des Pi-Dämpfungsgliedes liegt R1 parallel zur Lastimpedanz Z = 50 Ω. Die Ausgangsleistung ist wie gefordert Pout = 100 mW.

Daraus die Ausgangsspannung U_2 nach dem gleichen Schema

$$U_2 = \sqrt{100 \text{ m W} * 50\ \Omega} = 2.23 \text{ V}.$$

Die Leistungsbelastung für den ausgangsseitigen Widerstand R1 ist damit

$$P_{R12} = 2.23^2\ \text{V}^2 / 53.2\ \Omega = 93{,}98 \text{ mW}.$$

Zur Berechnung der Leistung, die am Längswiderstand R2 in Wärme umgesetzt wird gilt folgende Überlegung.

Im Dämpfungsglied werden insgesamt Pw = 100 Watt – 100 mW = 99.9 W in Wärme gewandelt. Dabei entfallen auf den eingangsseitigen Widerstand P_{R1} = 93.98 W und auf den ausgangsseitigen 93.98 mW. Die Differenz zur Gesamtverlustleistung muss vom Längswiderstand R2 = 789 Ω (aus Tabelle 15) aufgenommen werden, also rund P_{R2} = 7 Watt. Der Widerstand am Eingang des Dämpfungsgliedes muss in diesem Fall die meiste Leistung aufnehmen.

Bei der symmetrischen Pi-Anordnung wird R2 nach obiger Gleichung berechnet und der numerischen Wert auf die Hälfte reduziert und zweimal angeordnet. In jedem Zweig liegt dann R = R2/2. Die beiden Widerstände R = R2/2 liegen in Reihe und ergänzen sich zu R = R2.

Manchmal ist die T-Form notwendig um eine bessere Entkopplung zwischen Ein- und Ausgang zu bekommen. Für diese Dämpfungsglieder in T- Form gelten folgende Werte für die Widerstände R1 und R2 mit R2 gegen Masse.

Dämpfungswert dB	Spannungs-Verhältnis D	R1/50 Ω	R2/50 Ω	R1/75 Ω	R2/75 Ω	R1/100 Ω	R1/100 Ω
1	1.122	2.87	433	4.3	650	5.7	866
2	1.258	5.71	215	8.6	322	11.4	430
3	1.412	8.55	142	12.8	212	17.1	283
4	1.584	11.3	105	16.9	157	22.6	209
5	1.778	14	82	21	123	28	164
6	1.995	16.6	87	24.9	100	32.2	133
10	3.162	25.9	35	38.9	52.7	51.9	70.3
20	10.0	40.9	10	61.3	15.1	81.8	20.2
30	31.622	46.9	3.16	70.4	4.7	93.8	6.33

Tab. 16: Widerstände R_1 und R_2 eines T-Dämpfungsgliedes im 50 -, 75 - und 100 -Ω-System

11. Zusammenfassung

Anpassschaltungen in der Hochfrequenztechnik sind immer und überall gegenwärtig. Im Leistungsbereich sind Anpassnetzwerke mit geringer Dämpfung notwendig. Im Kleinleistungsbereich in Vorstufen sind Übertragungsfunktion und Phasenverlauf die entscheidenden Größen.
Welches Netzwerk im Einzelnen gewählt werden muss, hängt von den Randbedingungen, wie Unterdrückung von Oberschwingungen, konstante Eingangsimpedanz, Breitbandigkeit usw. ab. Geringe Verluste haben Spulen mit hoher Güte. Heutige Kondensatoren haben hohe Güte, die Verluste und können vernachlässigt werden. Allerdings sind Leistungskondensatoren für hohe Ströme gefragt.

Die einfachsten Anpassnetzwerke sind Schaltungen mit 2 Blindelementen in symmetrischer und asym - metrischer Ausführung. LC-Anpassschaltungen sind eindeutig in der Abstimmung und erlauben jede beliebige Impedanz an die üblichen 50 Ω anzupassen. Durch induktive und kapazitive Lasten können weitere Resonanzen und Übertragungsfunktionen wie die eines Bandfilters entstehen.

Unter gewissen Voraussetzungen kann die verlustarme CC-Anpassung gewählt werden. Tiefpässe, Hochpässe, Bandpässe und Bandsperren hoher Qualität können mit den eleganten Butterworth - und Tschebyshev-Filtern bewerkstelligt werden.

Im Zuge der Digitalisierung kommen digitale Filter zur Anwendung. Diese lassen sich auch als Butterworth- und Tschebyscheff-Filter ausführen und gestalten sich in der Beschreibung und Ausführung einfacher als bei passiven Filtern für analoge Signale. Hier „arbeitet“ die Software und nicht mehr die Hardware. Filter beliebiger Charakteristik lassen sich durch eine einfache Programmierung erzeugen. Es gibt keine Temperaturabhängigkeit, keine Bauteile die driften können und die Stabilität ist hervorragend. Filter können durch Änderung der Software jeder Situation (auch automatisch) angepasst werden. Hier liegt die Zukunft der Funktechnik.

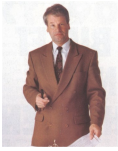

Dr. Schau, DL3LH

wa-schau@t-online.de
dl3lh@gmx.de
www.heide-holst.de

12 Literatur

1. Anpassung, Wirkungsgrad und Co., Studie 1992, W. Schau
2. Gegentakt- und Gleichtaktbetrieb auf symmetrischen Leitungen, 1992, W. Schau
3. Das Collins-Filter mit Verlusten in Leistungsendstufen, 1992, W Schau
4. Das Märchen von der Antenne in Resonanz, 2001, W. Schau.
5. CQ DL 12/04, DARC, Verluste auf dem Weg zur Antenne Teil 1, W. Schau
6. CQ DL 1/05, DARC, Verluste auf dem Weg zur Antenne Teil 2, W. Schau
7. CQ DL 1/05, Varianten von Anpassnetzwerken im Amateurfunk, W. Schau
8. Anpassung in Leistungsendstufen mit Röhren und Transistoren, 2002, W. Schau
9. Theoretische Grundlagen von Leistungsendstufen und deren Berechnung, 2001, W. Schau
10. Warum die T-Konfiguration für Anpasszwecke im Amateurfunk ungeeignet ist, W. Schau
11. Vorlesungen Hochfrequenztechnik 1 bis 8. Uni Saarbrücken, W. Schau
12. Vorlesungen Mikrowellentechnik 1 bis 8. Uni Saarbrücken, W. Schau
13. Vorlesungen Nachrichtenübertragung bei Raumfahrzeugen 1 - 4 Uni Saarbrücken. W. Schau
14. Vorlesungen Theoretische E-Technik 1 bis 8. Uni Saarbrücken, W. Schau
15. Filterschaltungen der Hochfrequenztechnik, K.H. Jutzi, Uni Saarbrücken
16. RFSim, Simulationsprogramm, Hy-Design Ltd, UK.
17. Vorlesungen Hochfrequenztechnik ab 5. Sem. Uni Hannover. K. Heinz Löcherer
18. Vorlesungen Hochfrequenztechnik ab 5. Sem. Uni Hannover. Robert Maurer
19. Güte und Bandbreite von Anpassschaltungen mit Verlusten, W. Schau,
20. S-Parameter Design, Hewlett Packard Journal, .Application Note 154, April 1972
21. Mathematische Methoden in der Hochfrequenztechnik, Klaus Pöschl.
22. Einführung in die theoretische Elektrotechnik, Küpfmüller
23. Elektrotechnik des Rundfunktechnikers, Band I, Fachbuchverlag Leipzig
24. Taschenbuch der Hochfrequenztechnik, Meinke. H., F.W. Gundlach, Springer Verlag 1962
25. Erfahrungen mit asymmetrisch gespeisten Dipolantennen, Rolf Schick, Funkamateur 9/05.
26. Hewlett Packard Journal, Januar 1967, Methoden der Impedanzmessung.
27. Motorola Semiconductor Technical Date, MRF 150

This document was created with Win2PDF available at http://www.win2pdf.com.
The unregistered version of Win2PDF is for evaluation or non-commercial use only.
This page will not be added after purchasing Win2PDF.